تم تحميل هذا الملف من موقع المناهج الإماراتية

almanahj.com

موقع المناهج الإماراتية

*للحصول على أوراق عمل لجميع الصفوف وجميع المواد اضغط هنا

https://almanahj.com/ae

* للحصول على أوراق عمل لجميع مواد الصف الثامن اضغط هنا

https://almanahj.com/ae/8

* للحصول على جميع أوراق الصف الثامن في مادة رياضيات ولجميع الفصول, اضغط هنا

https://almanahj.com/ae/8math

* للحصول على أوراق عمل لجميع مواد الصف الثامن في مادة رياضيات الخاصة بـ الفصل الثالث اضغط هنا

https://almanahj.com/ae/8math3

* لتحميل كتب جميع المواد في جميع الفصول للـ الصف الثامن اضغط هنا

https://almanahj.com/ae/grade8

للتحدث إلى بوت المناهج على تلغرام: اضغط هنا

https://t.me/almanahj_bot

cluster6-5.moe.gov.ae/viewer/main.html?ek=a9c0c5ec#/
bookmarks

ezoid شبه المنحرف

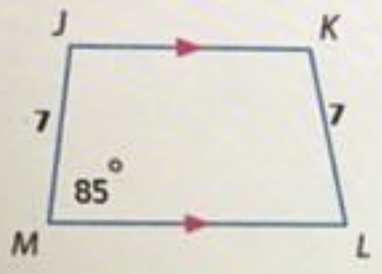

Find the measure of ∠L in the trapezoid below.

أوجد قياس ∠L في شبه المنحرف أدناه.

a. 95°

b. 55°

73%
FULL HD 1080

cluster6-5.moe.gov.ae/viewer/main.html?ek=a9c0c5ec#/

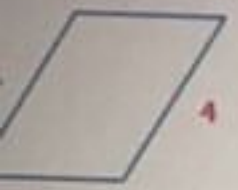

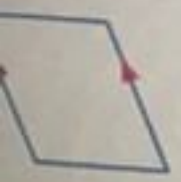

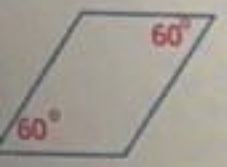

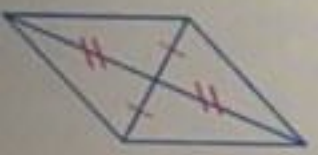

Teams | (Meeting) اختبار (2) × rt Learning Gateway - المقررات × Navigation | SwiftAssess
cluster4-5.moe.gov.ae/viewer/main.html?ek=63d0719c#/
alef.ae bookmarks

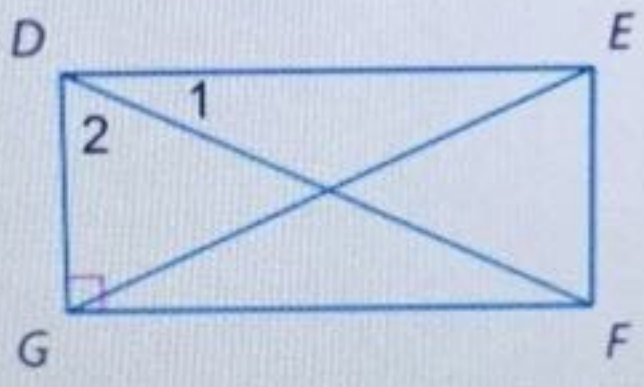

Quadrilateral DEFG is a rectangle. If $m\angle 1 = 25°$, find the measure of $\angle 2$.

الشكل الرباعي DEFG مستطيل. إذا كان $m\angle 1 = 25°$، أوجد قياس $\angle 2$.

a. 90°

C

b. 25°

0%

Test for Parallelogram الكشف عن متوازي أضلاع

Which of the following quadrilaterals is a parallelogram?

أي الأشكال الرباعية التالية هو متوازي أضلاع؟

a.

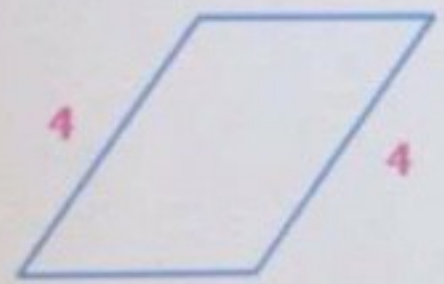

b.

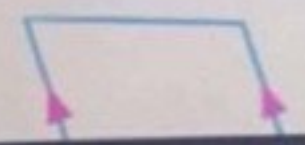

Set junction تقاطع المجموعات

Let $A = \{5, 10, 15, 20\}$ and $B = \{3, 6, 9, 12, 15\}$. Find $A \cap B$.

لتكن $A = \{5, 10, 15, 20\}$ و $B = \{3, 6, 9, 12, 15\}$. أوجد $A \cap B$.

a. $\{5, 10, 15, 20\}$

b. $\{15\}$

c. $\{15, 10\}$

d. $\{3, 6, 9, 12, 15\}$

Teams | (Meeting) اختبار (2)
rt Learning Gateway - المقررات
Navigation | SwiftAsse
cluster4-5.moe.gov.ae/viewer/main.html?ek=e3d0719c#/
alef.ae bookmarks

Set builder بناء المجموعة

Which of the following statements is true?

أي العبارات التالية صحيحة؟

a. $\emptyset \in \{3\}$

b. $\{a, b\} \subseteq \{a, b, c\}$

c. $\{8\} \subseteq \{18, 80\}$

d. $5 \in \{25\}$

Teams | (Meeting) احمد (2)
rt Learning Gateway - المعرفات
cluster4-5.moe.gov.ae
alef.ae bookmarks

Rhombus المعين

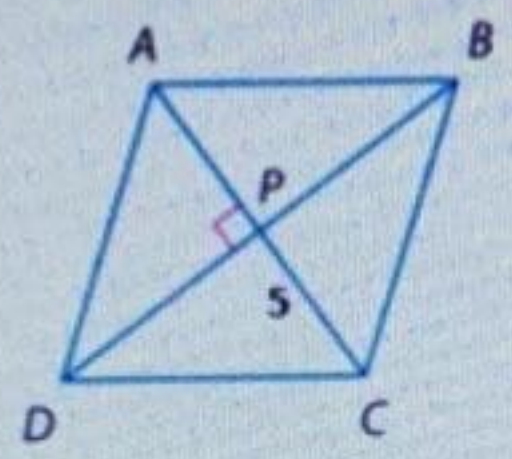

Quadrilateral ABCD is a rhombus.
If DC = 13, find BC.

الشكل الرباعي ABCD معين.
إذا كان DC = 13، أوجد BC.

a. **13**

b. **18**

c. **8**

d. **5**

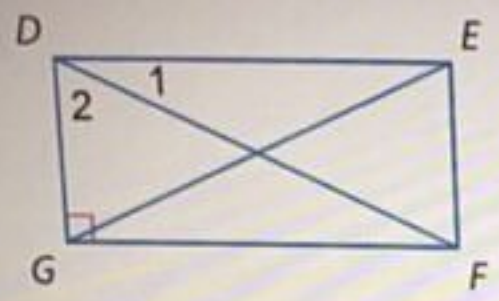

65°

55°

25°

90°

alef se bookmarks

Venn diagram مخطط فن

Choose the Venn diagram that shows $(A \cap B)'$ shaded.

اختر مخطط فن Venn الذي يظهر $(A \cap B)'$ مظللة.

a.

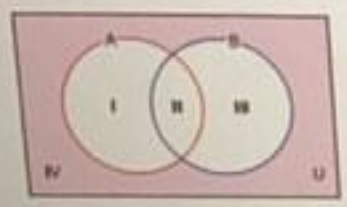

b.

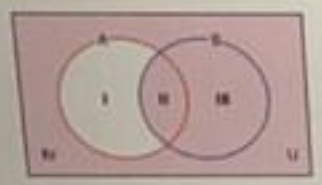

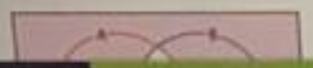

FULL HD 1080

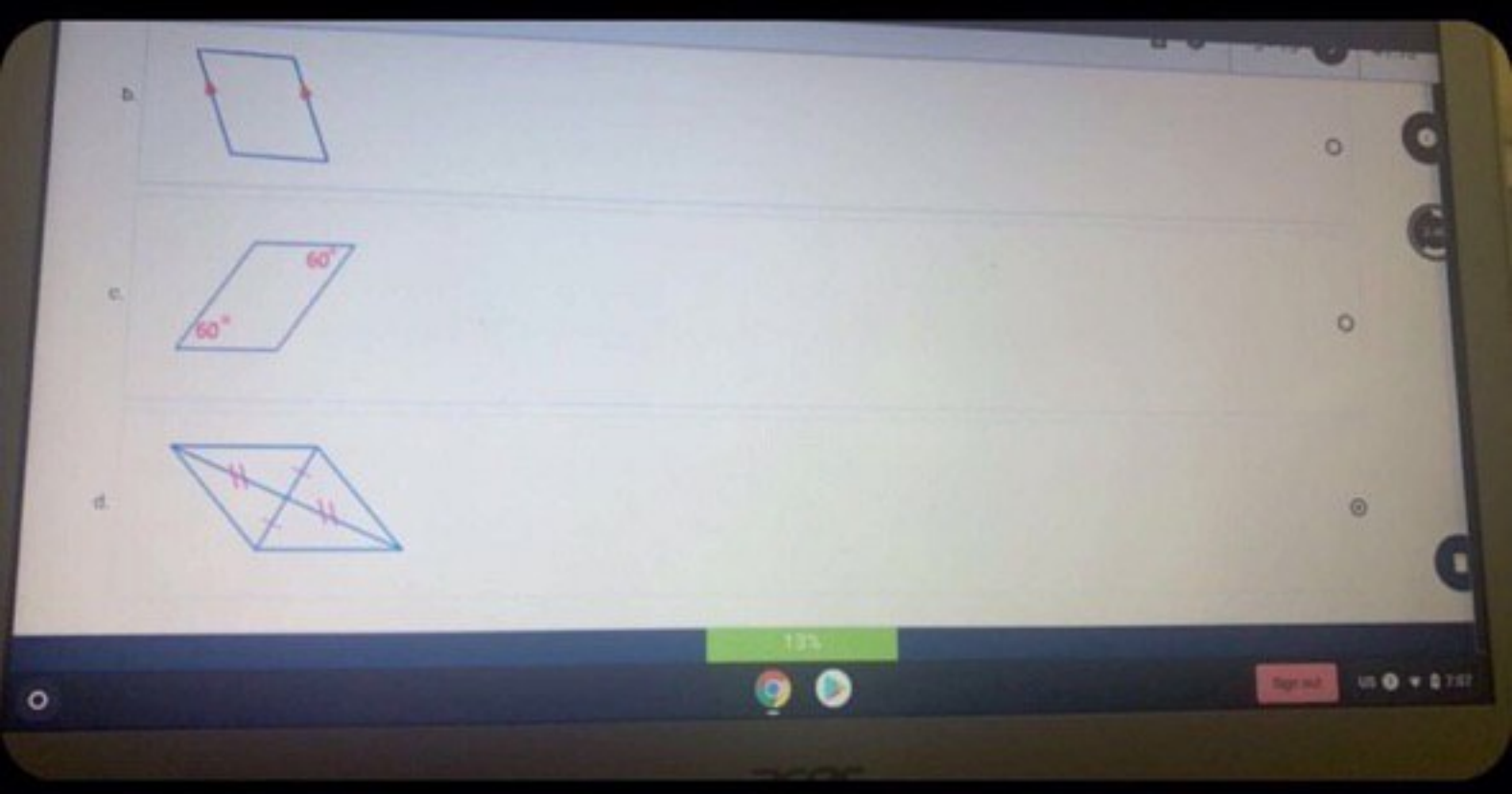
60°
60°