تم تحميل هذا الملف من موقع المناهج الإماراتية

موقع
المناهج الإماراتية

www.alManahj.com/ae

*للحصول على أوراق عمل لجميع الصفوف وجميع المواد اضغط هنا

https://almanahj.com/ae

* للحصول على أوراق عمل لجميع مواد KG1 اضغط هنا

https://almanahj.com/ae/21

* للحصول على جميع أوراق KG1 في مادة رياضيات ولجميع الفصول, اضغط هنا

https://almanahj.com/ae/21math

* للحصول على أوراق عمل لجميع مواد KG1 في مادة رياضيات الخاصة بـ الفصل الأول اضغط هنا

https://almanahj.com/ae/21math1

* لتحميل كتب جميع المواد في جميع الفصول للـ KG1 اضغط هنا

https://almanahj.com/ae/grade21

للحصول على جميع روابط الصفوف على تلغرام وفيسبوك من قنوات وصفحات: اضغط هنا

https://t.me/UAElinks_bot

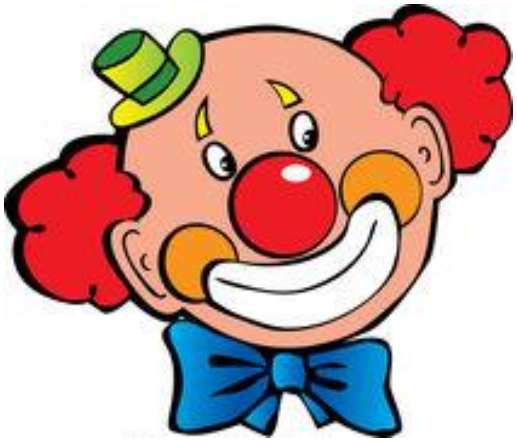

ارسم و ابدع

ارسم وجهاً مستخدماً جميع الأشكال التي تعلمتها

مراجعة

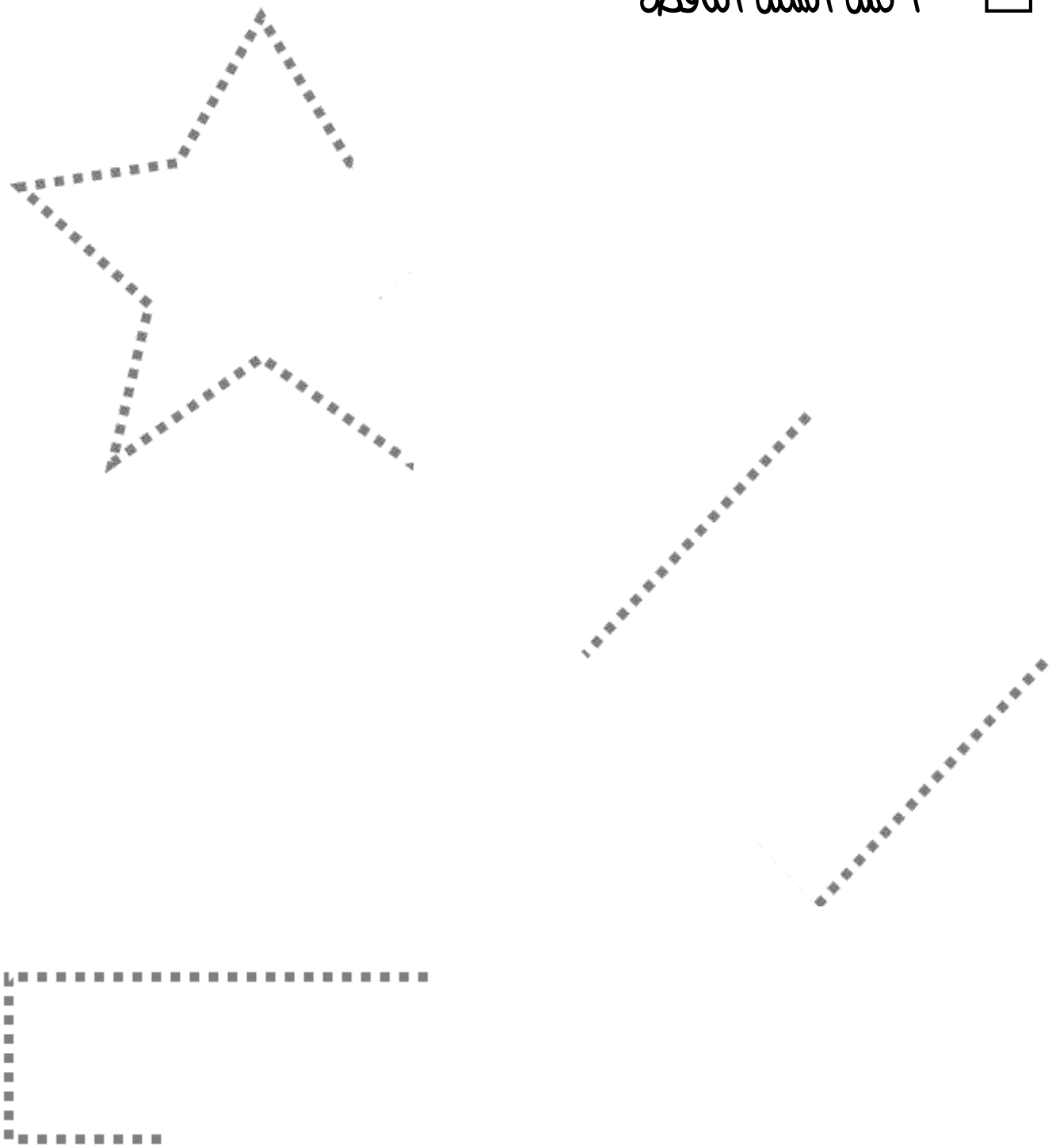

أكمل الشكل الناقص

مراجعة

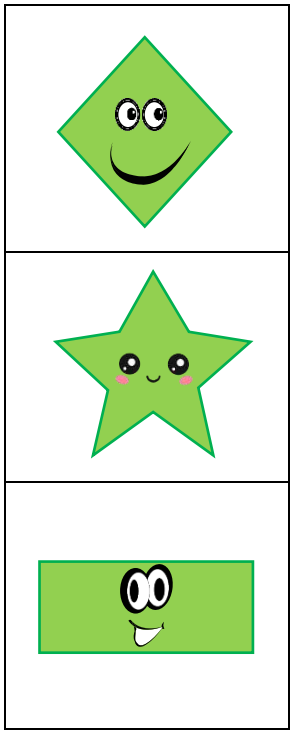

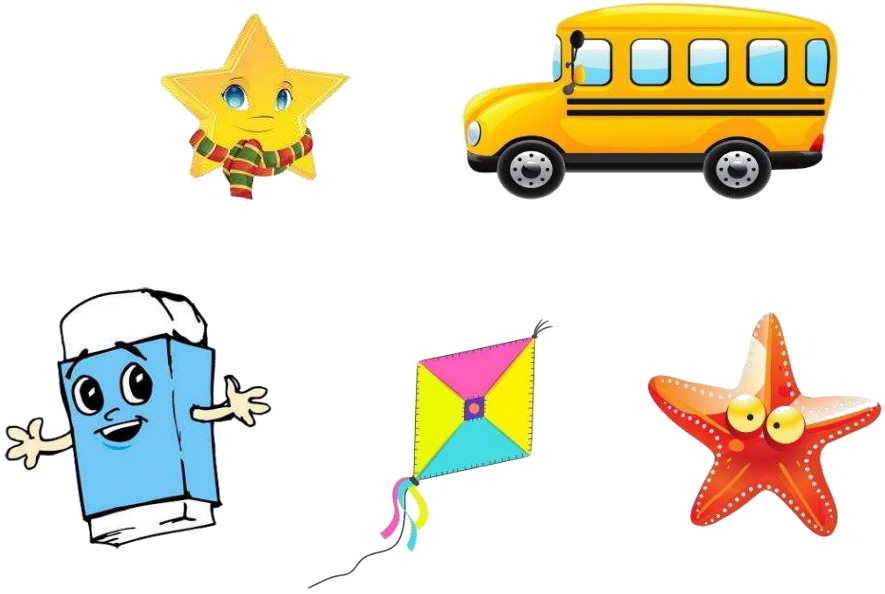

ما الذي يمثل الشكل في العامود من

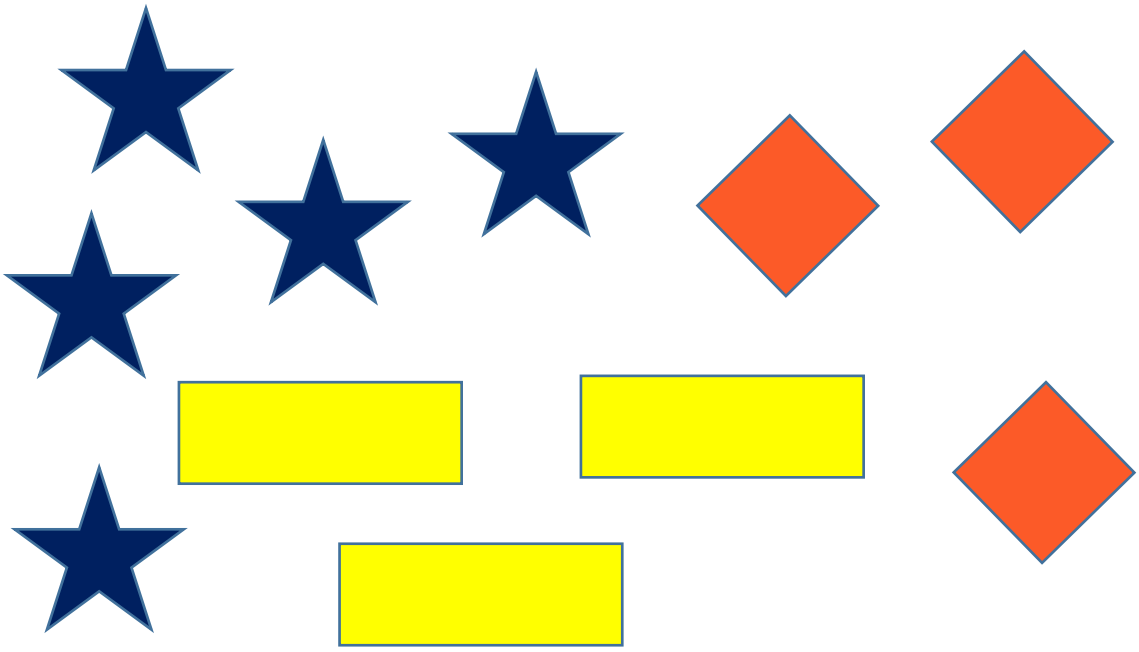

كون مجموعات متحدة الشكل ؟

لون الشكل الذي أمامك ؟

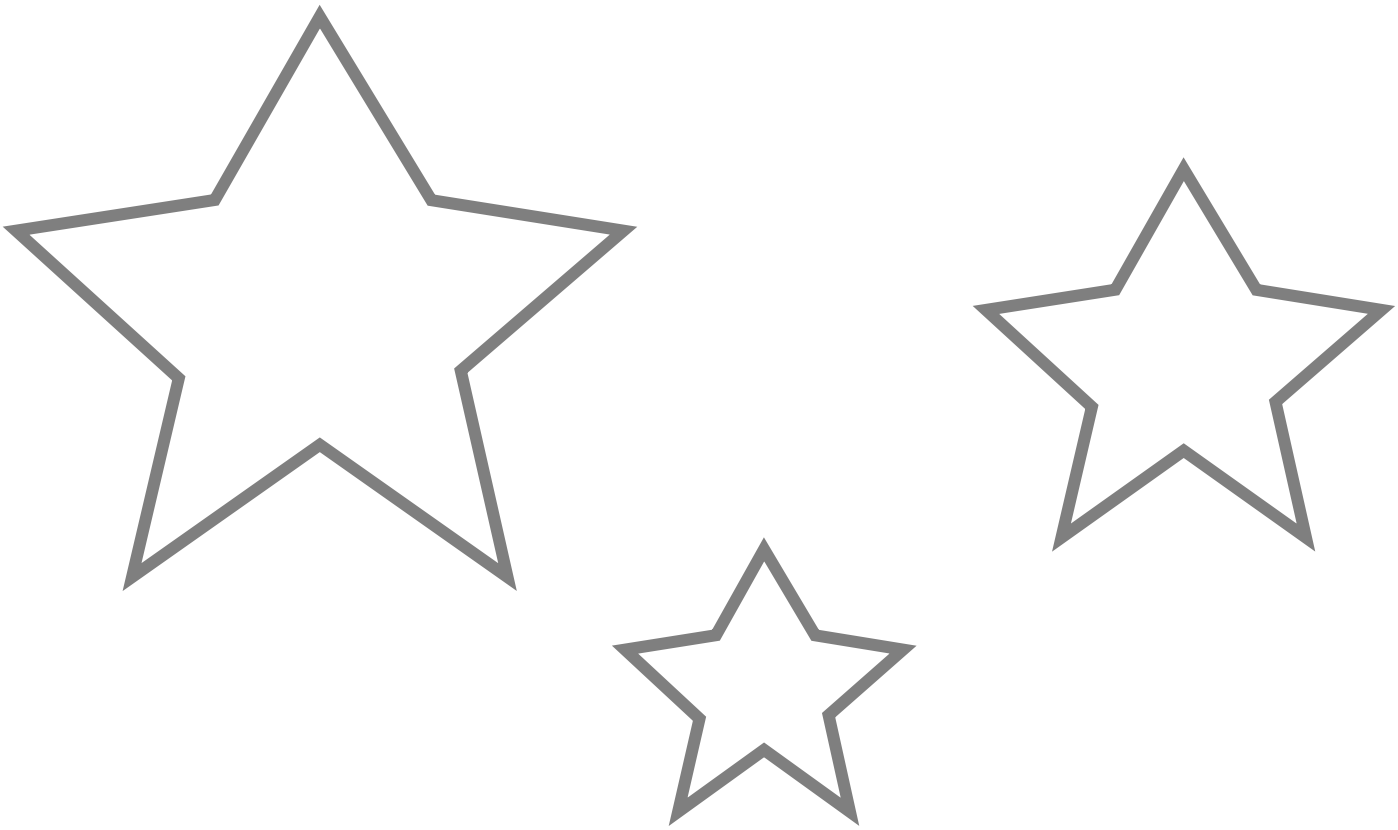

ضع علامة (✓) على شكل

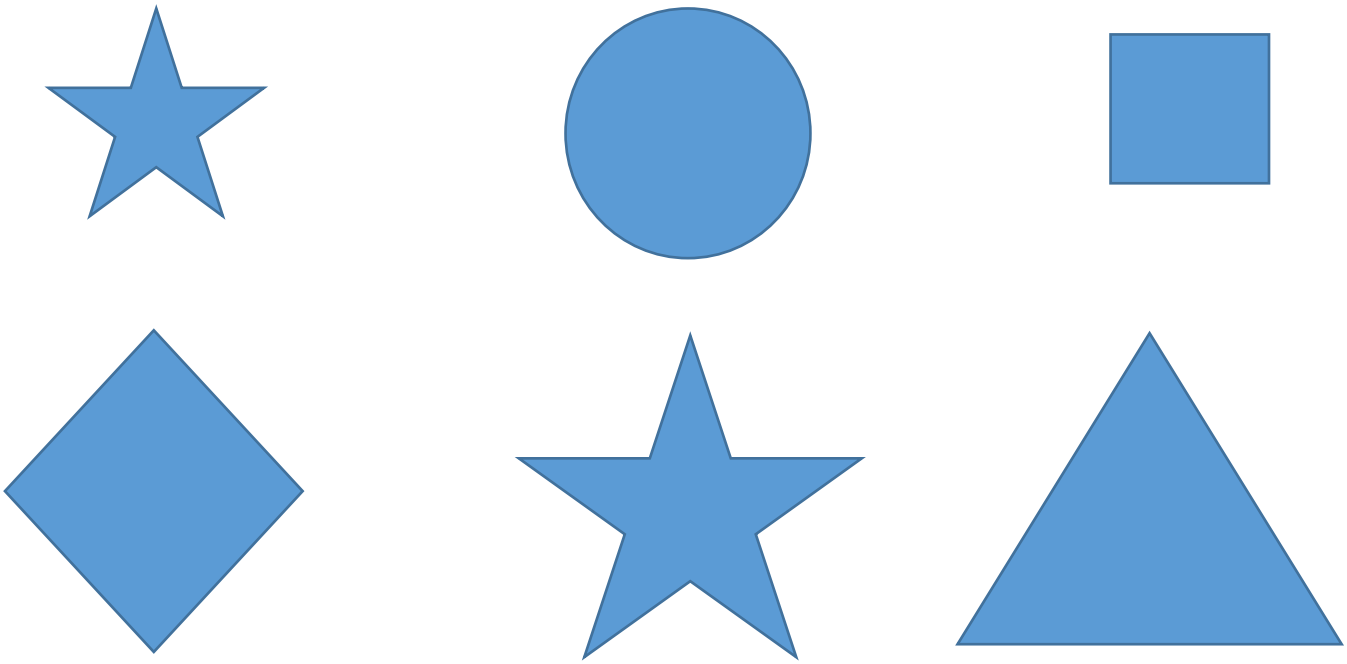

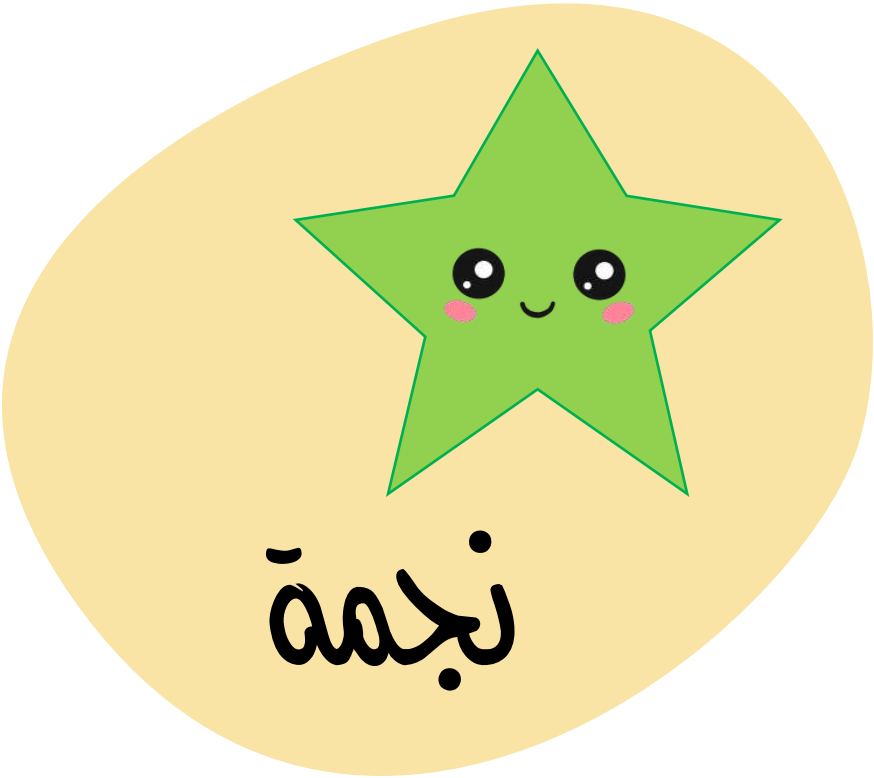

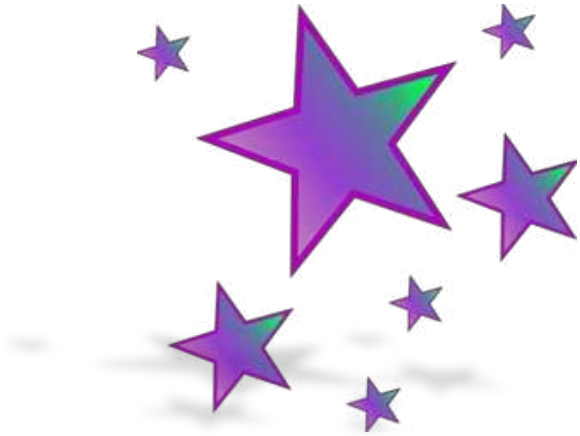

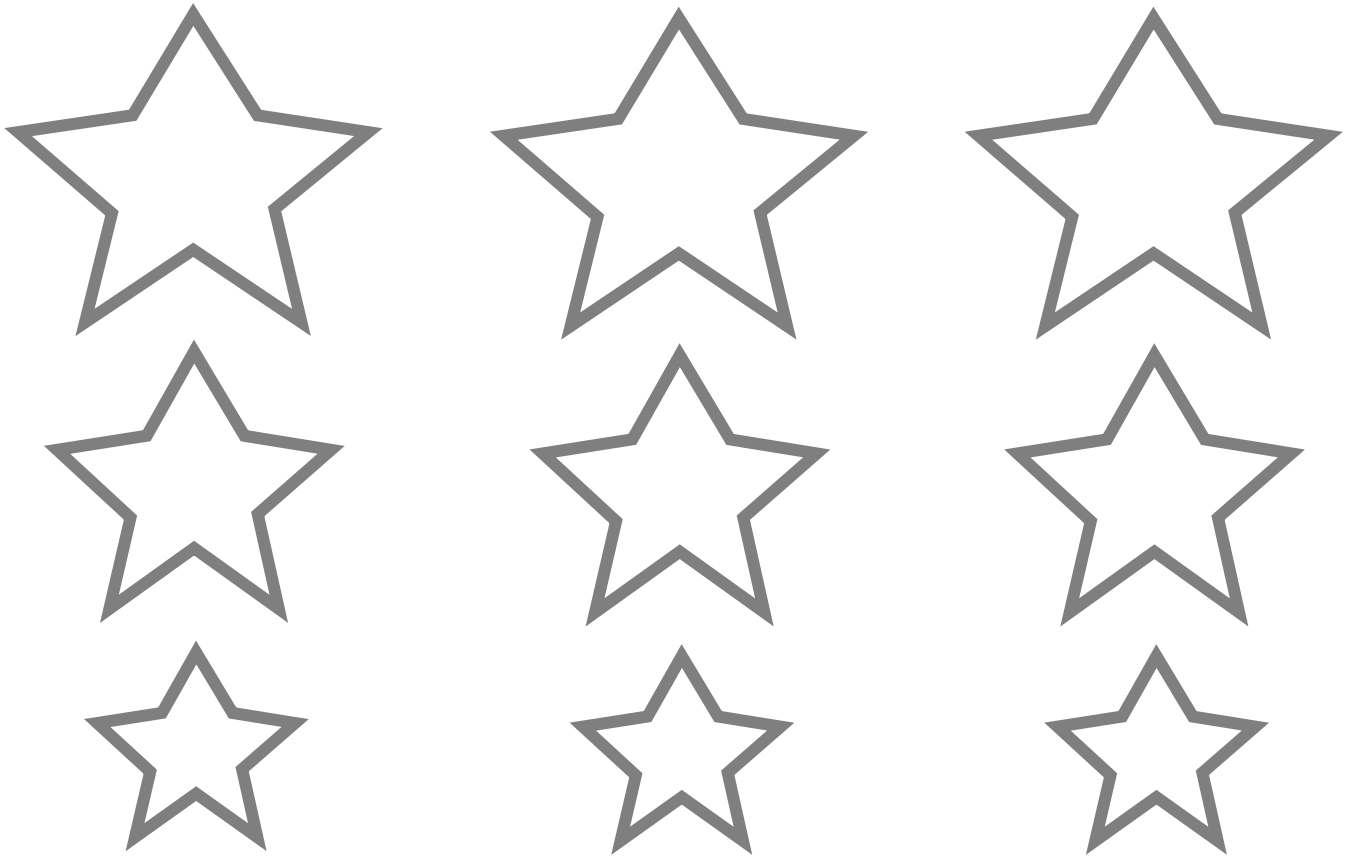

مرر قلمك على حدود الشكل ؟

إعداد و تصميم : @anshitha_17

=

لون الشكل الذي أمامك ؟

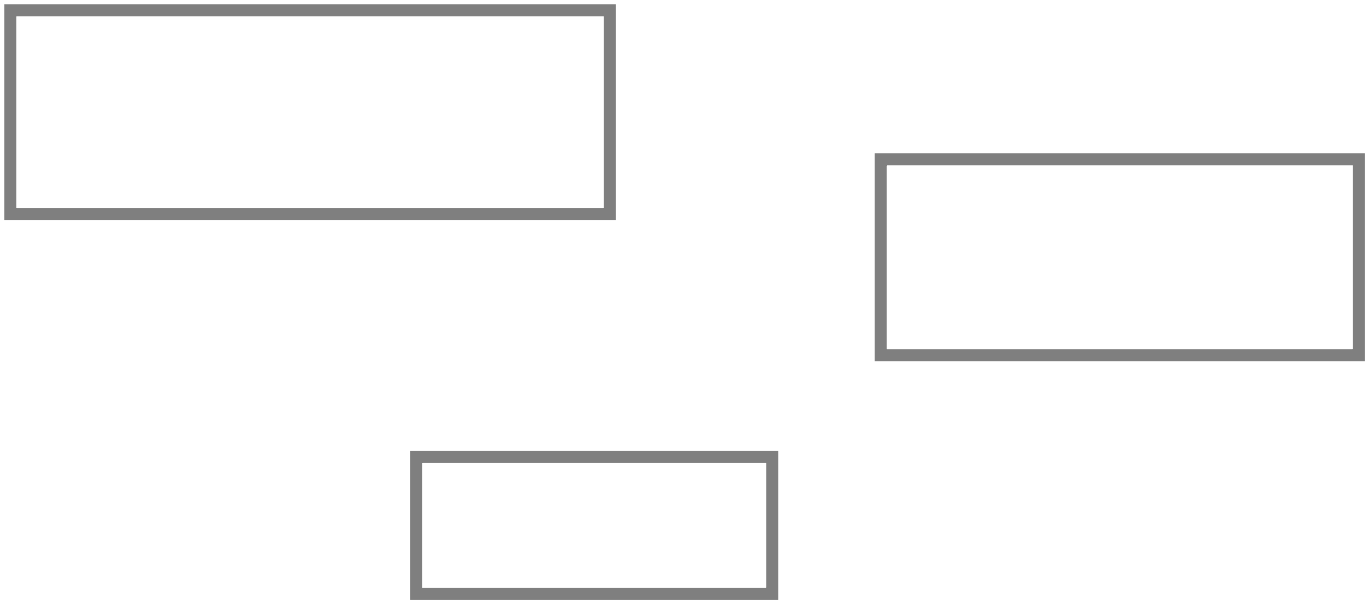

ضع علامة (✓) على شكل

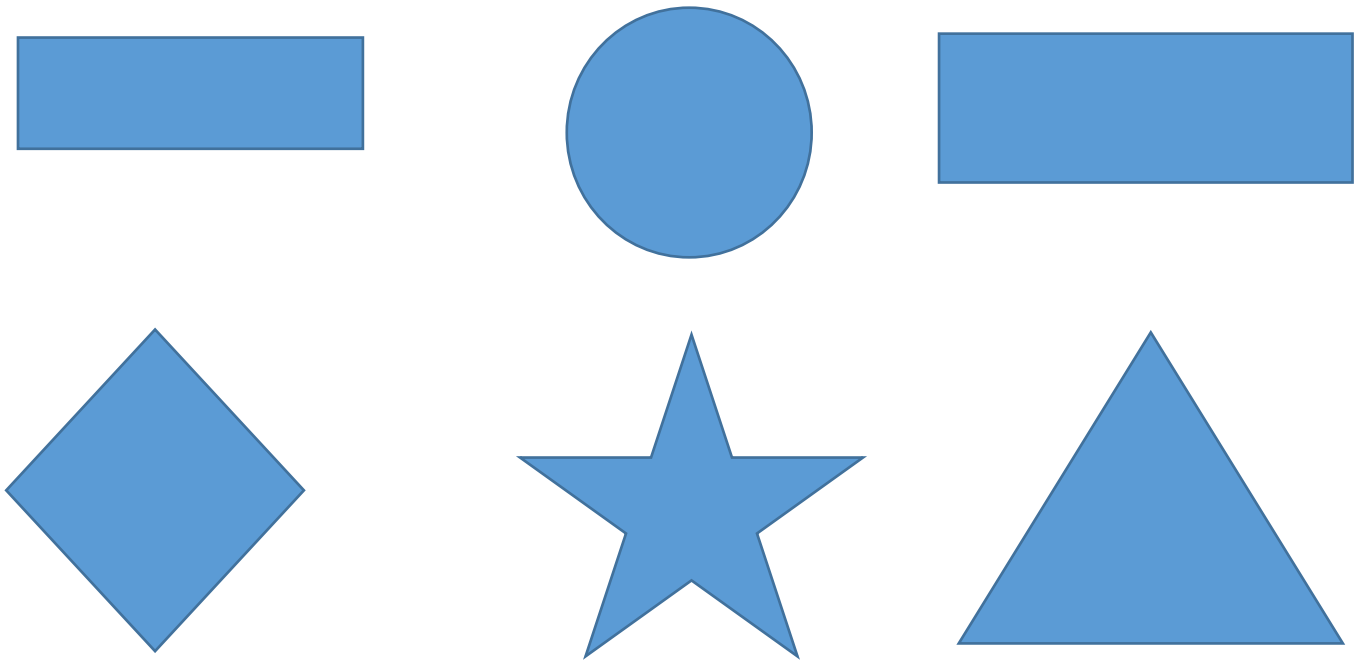

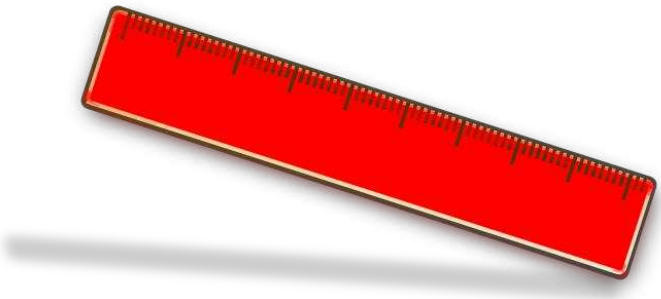

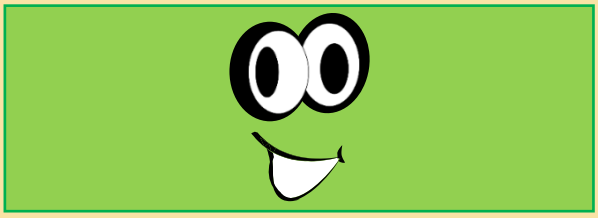

مستطيل

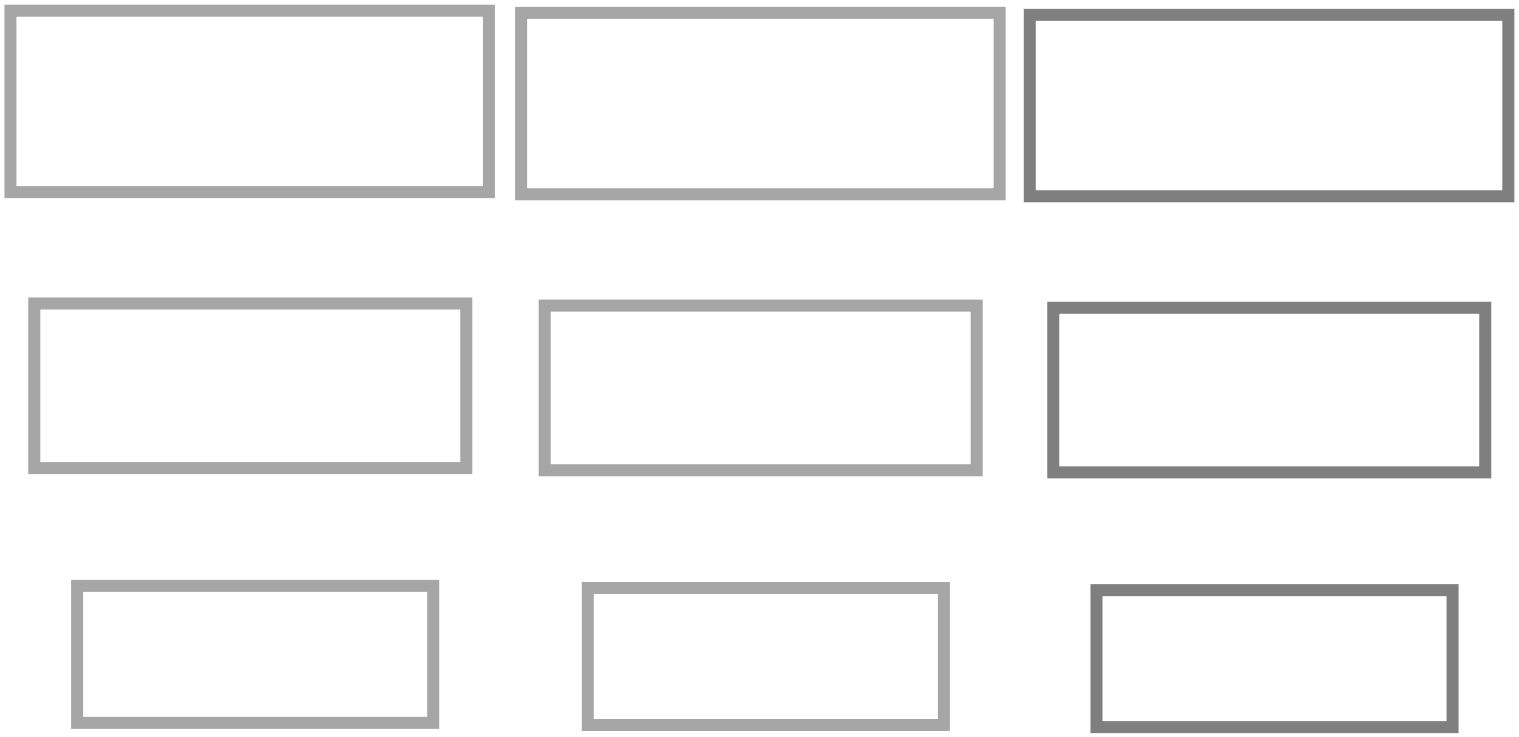

مرر قلمك على حدود الشكل ؟

إعداد و تصميم : @anshitha_17

لون الشكل الذي أمامك ؟

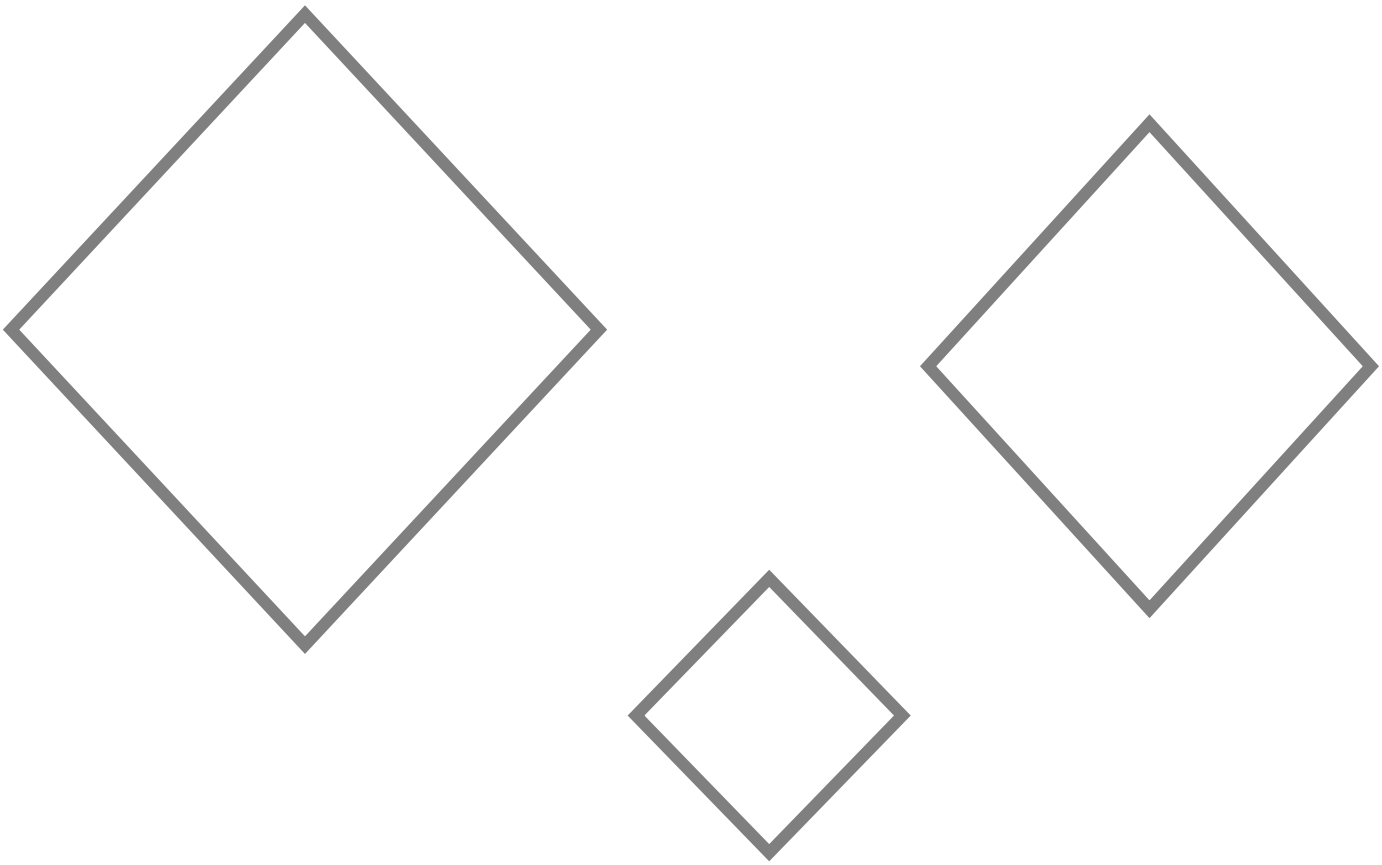

ضع علامة (✓) على شكل المعين

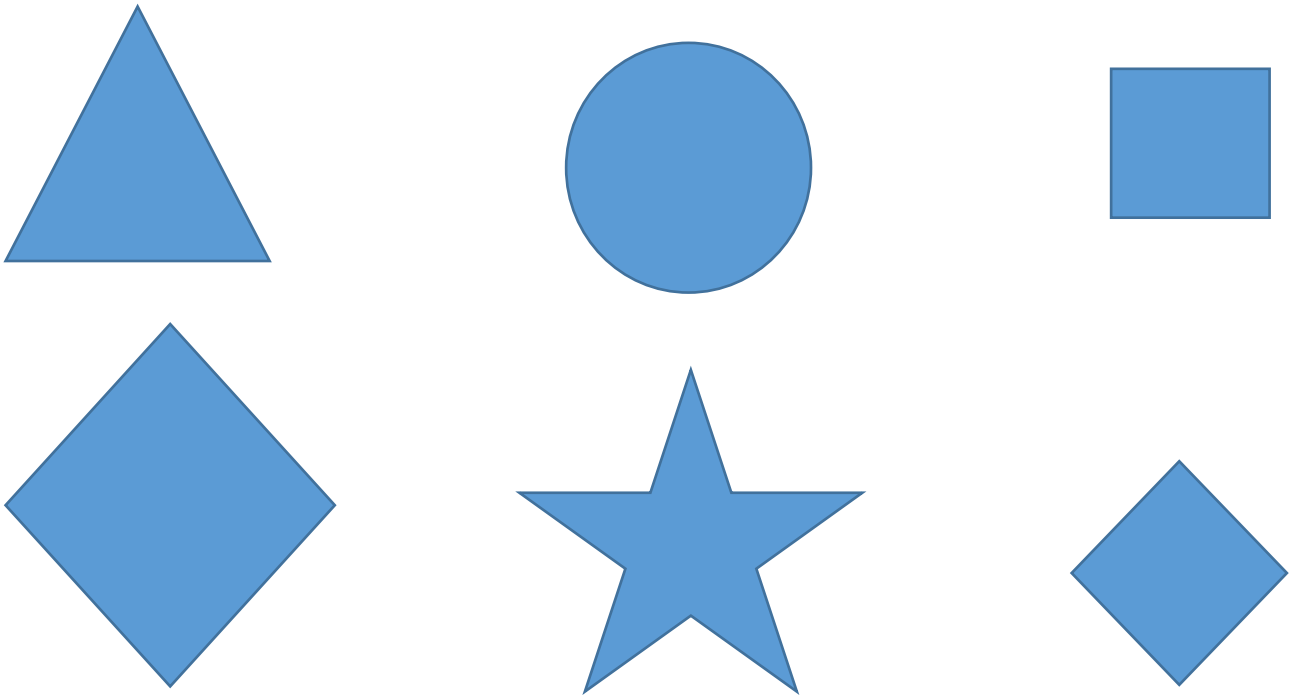

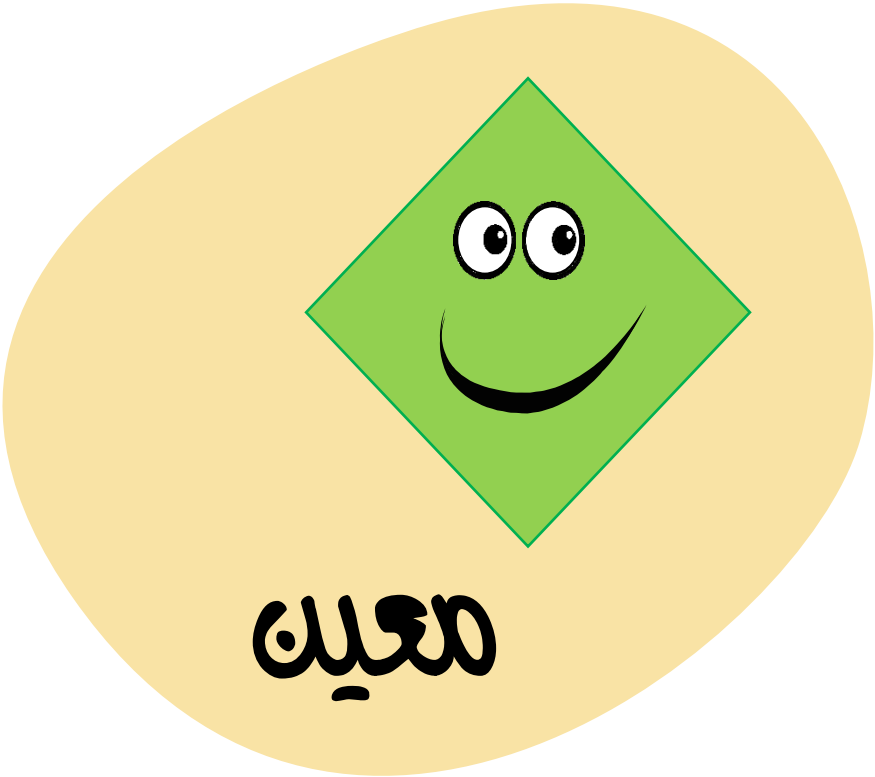

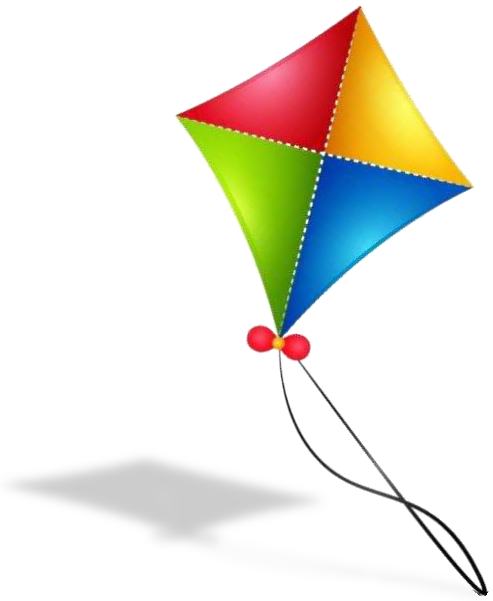

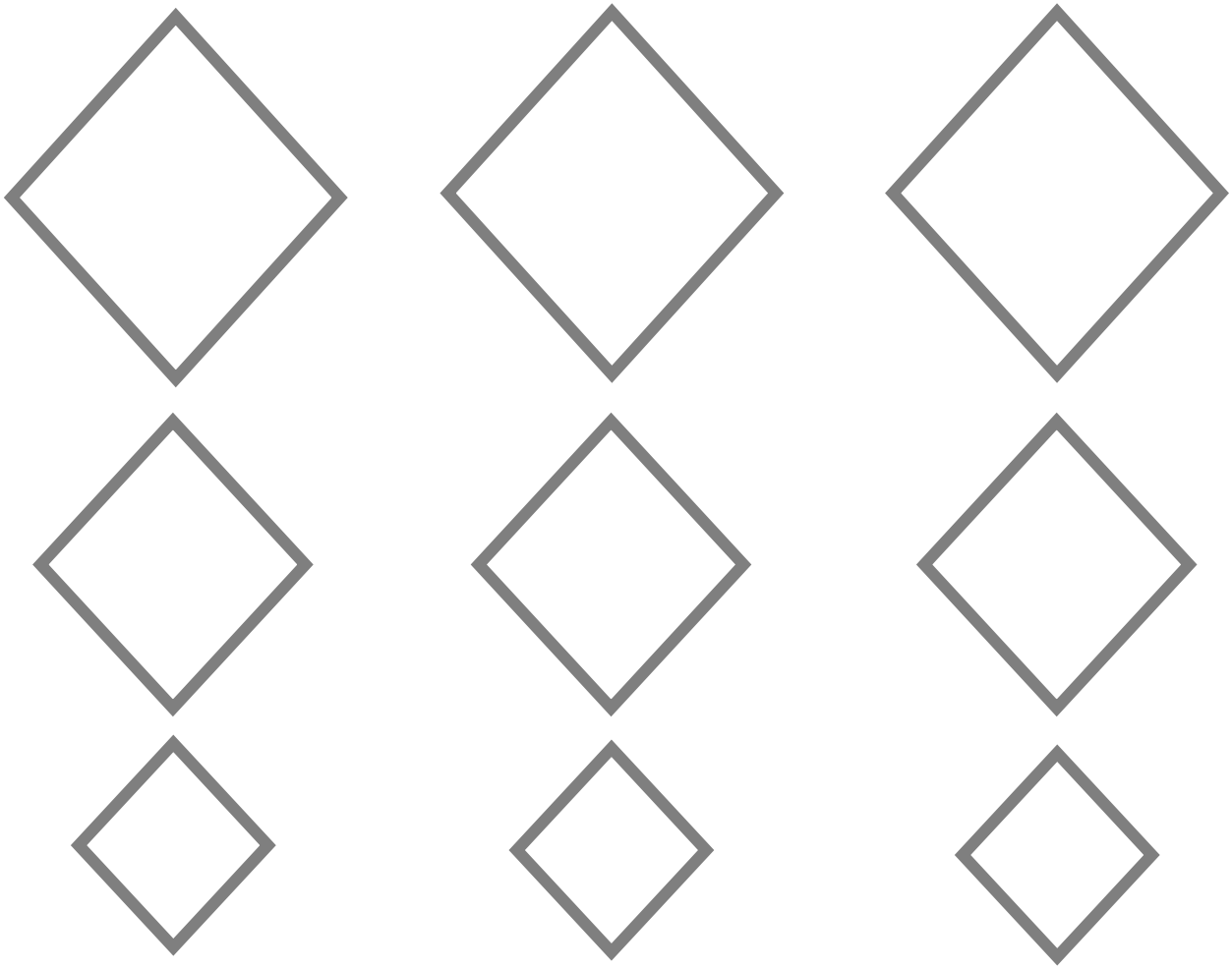

مرر قلمك على حدود الشكل ؟

إعداد و تصميم : @anshitha_17

مراجعة

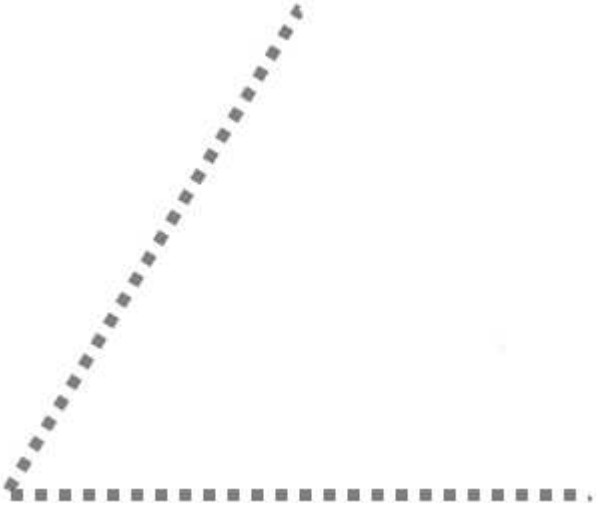

اكمل الشكل الناقص

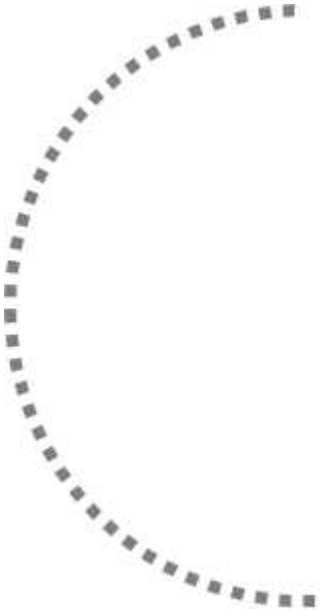

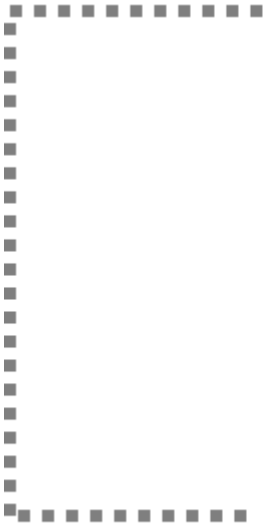

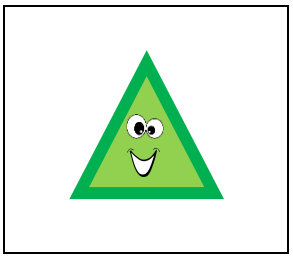

إعداد و تصميم : @anshitha_17

جمعة

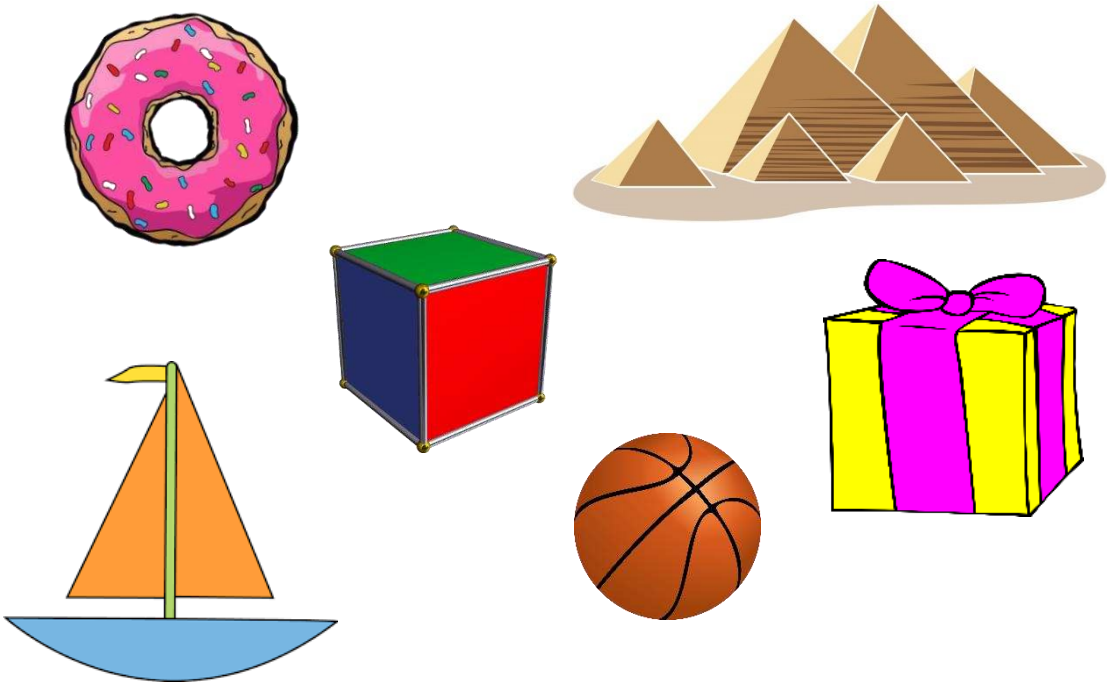

ما الذي يمثل الشكل في المربع من

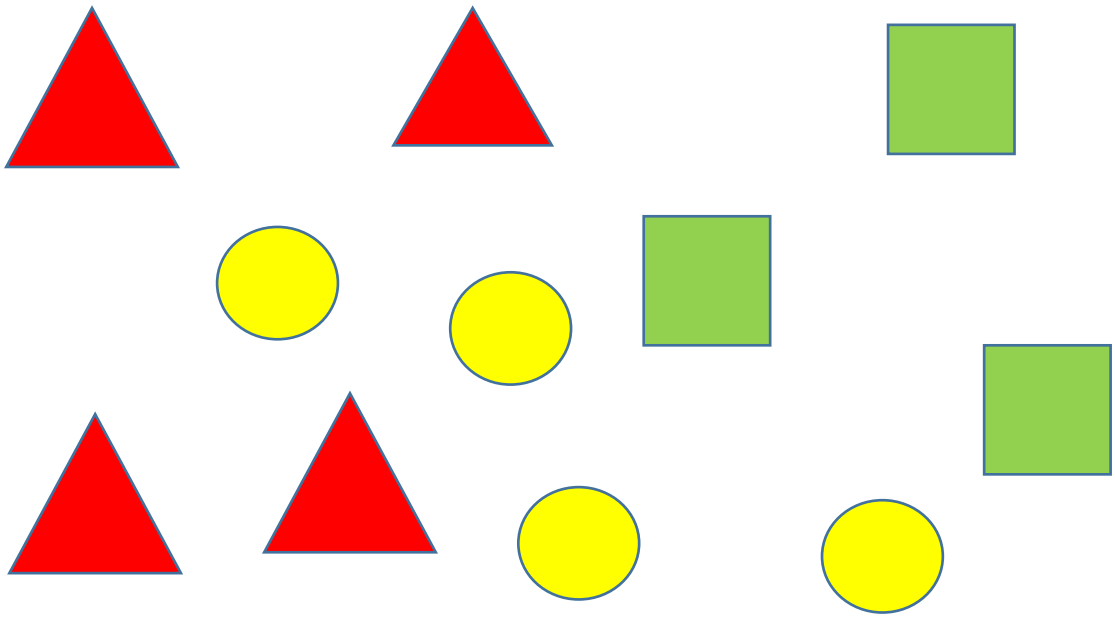

كون مجموعات متحدة الشكل ؟

إعداد و تصميم : @anshitha_17

لون الشكل الذي أمامك ؟

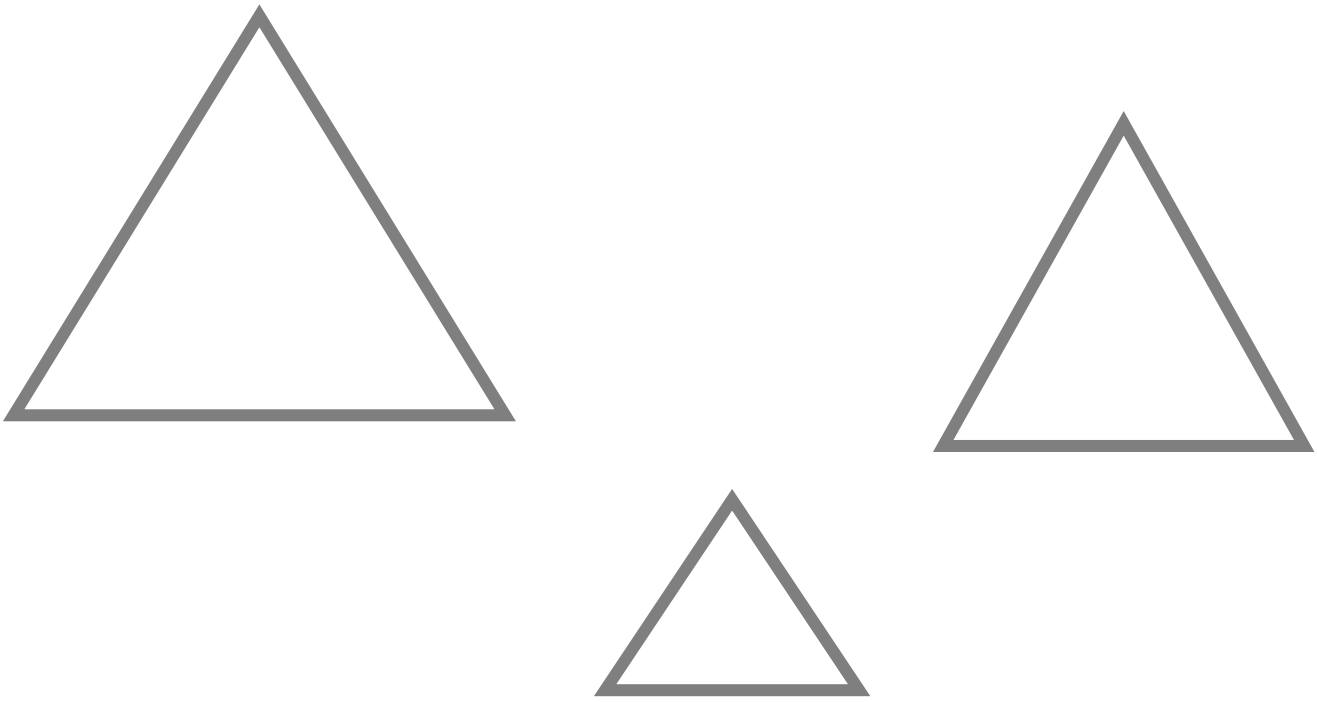

ضع علامة (✓) على شكل المثلث

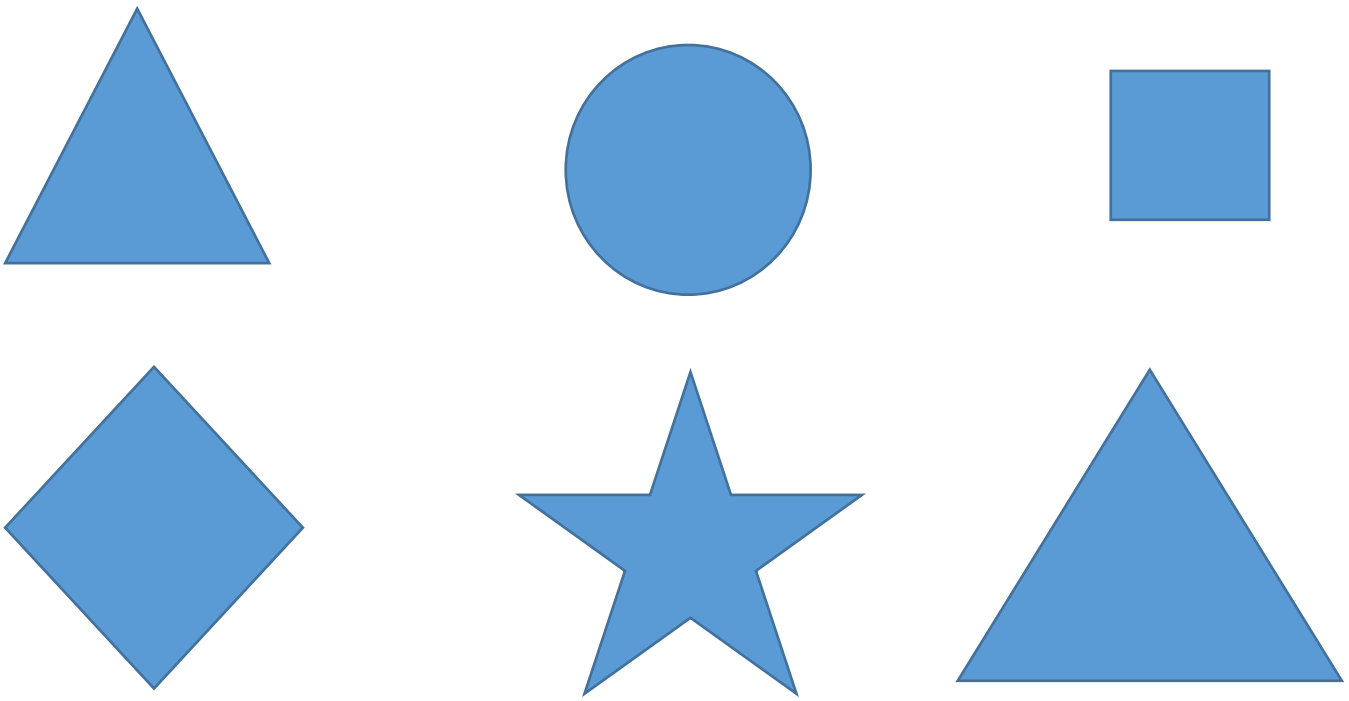

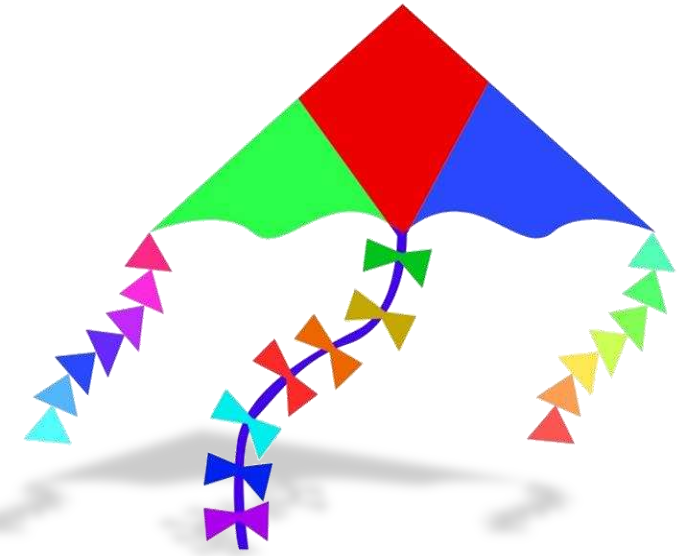

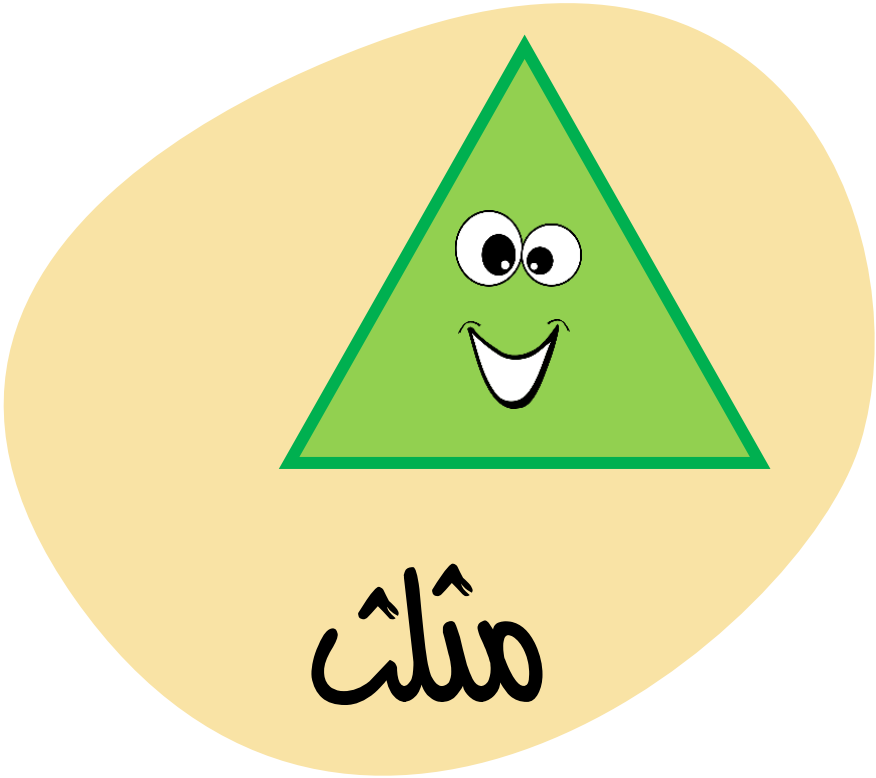

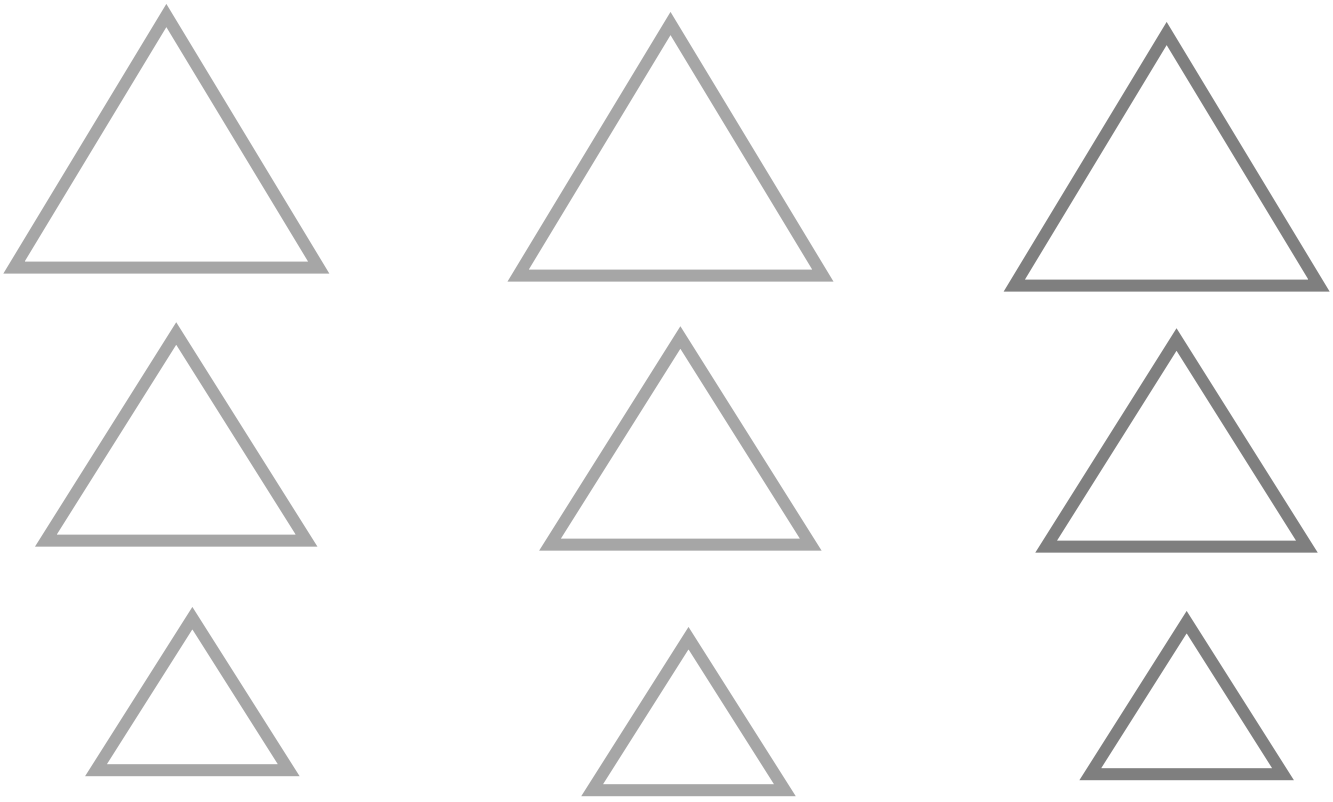

مرر قلمك على حدود الشكل ؟

لون الشكل الذي أمامك ؟

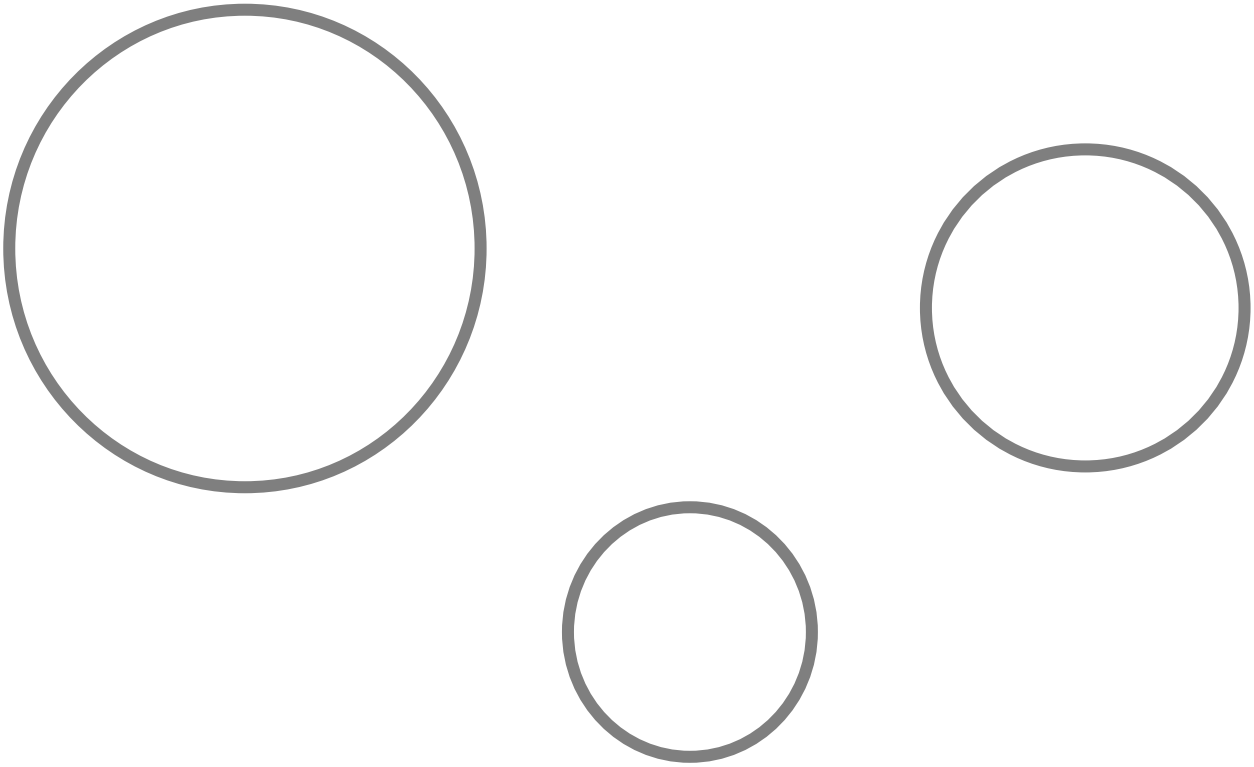

ضع علامة (✓) على شكل الدائرة

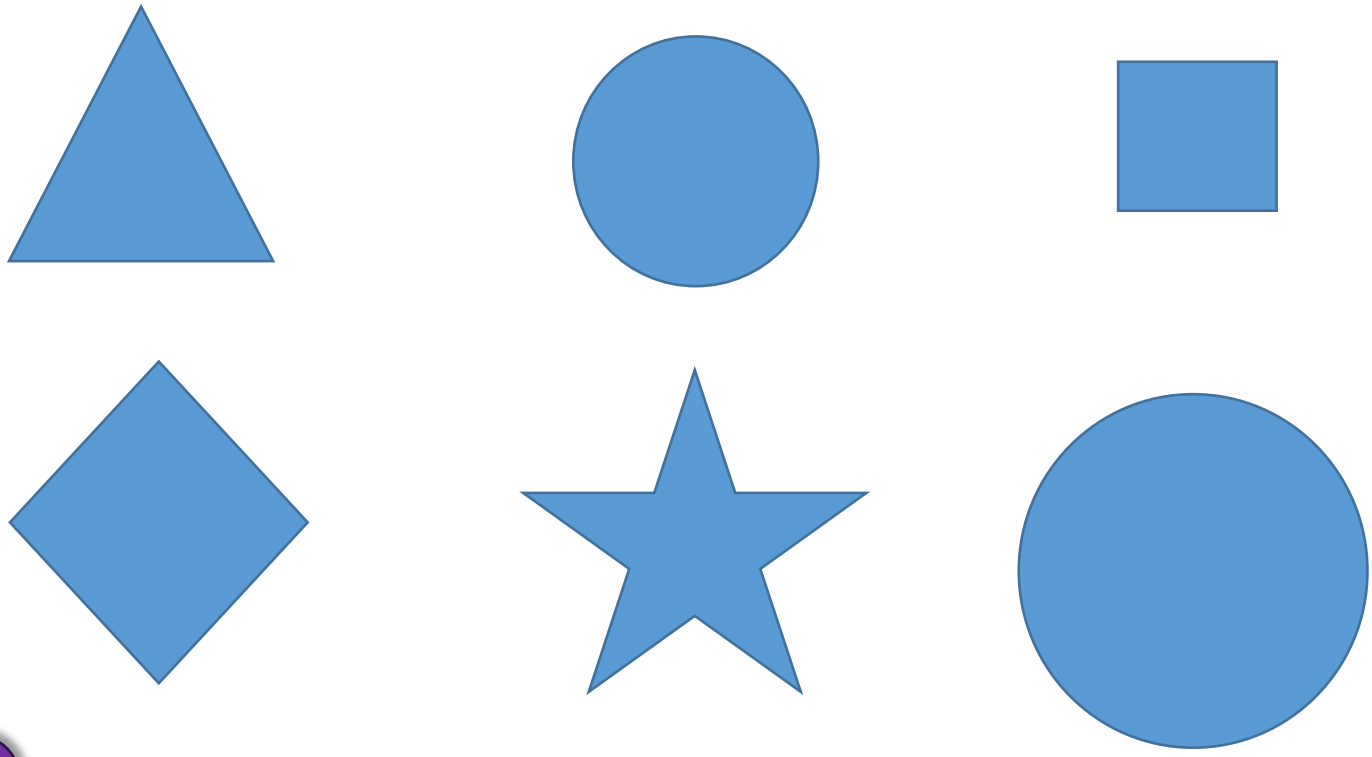

إعداد و تصميم : @anshitha_17

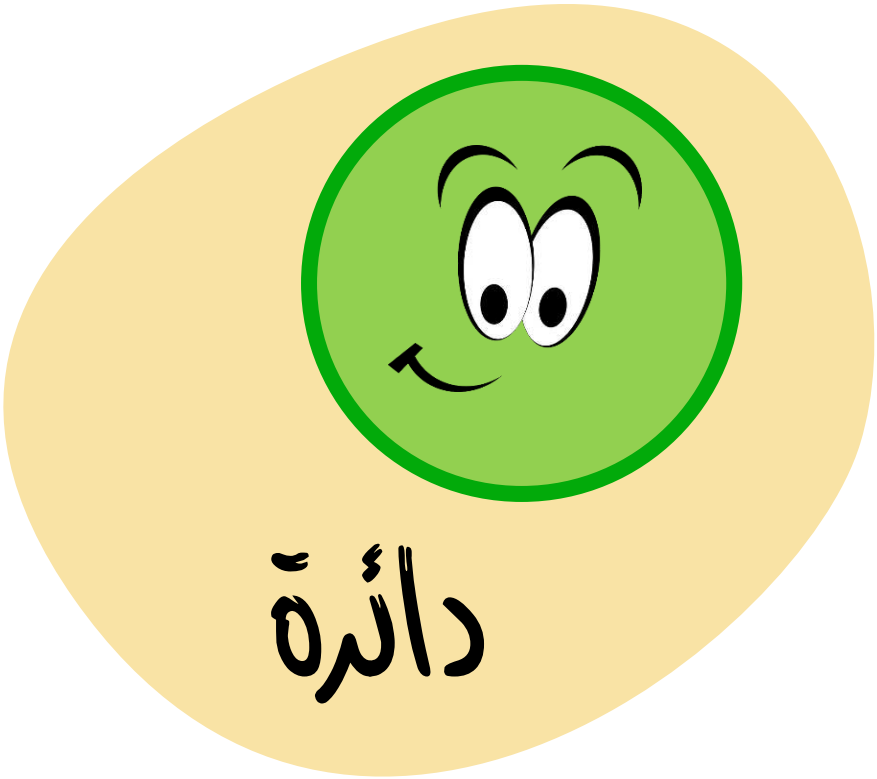

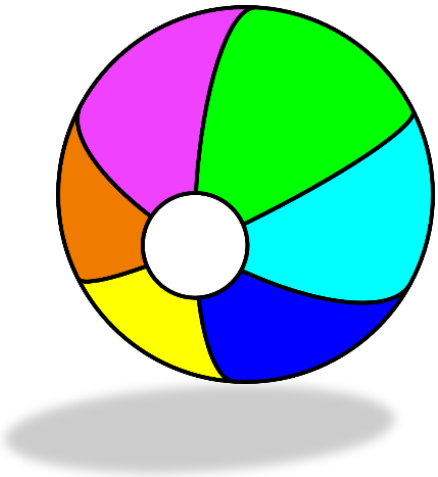

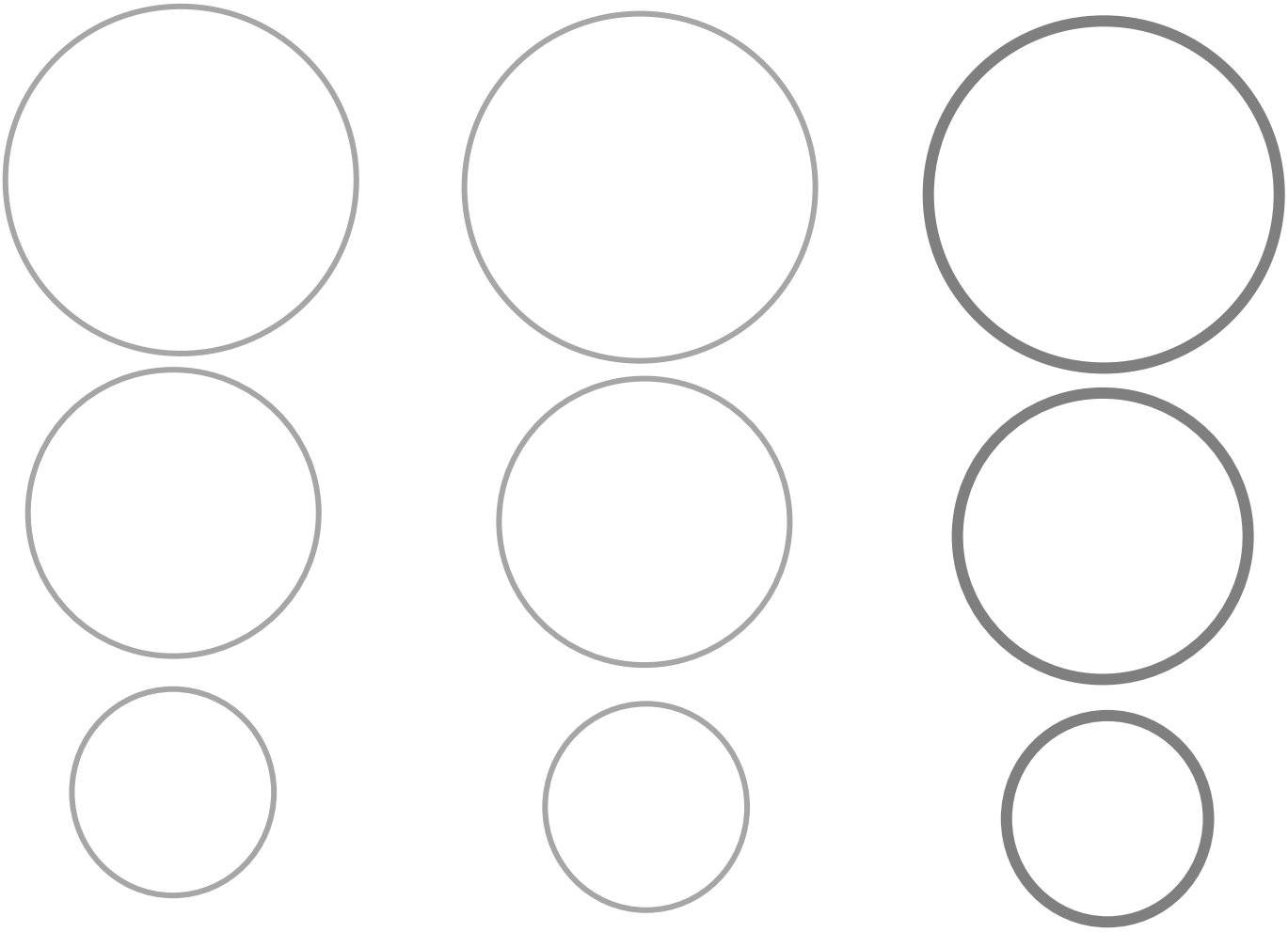

مرر قلمك على حدود الشكل ؟

إعداد و تصميم : @anshitha_17

لون الشكل الذي أمامك ؟

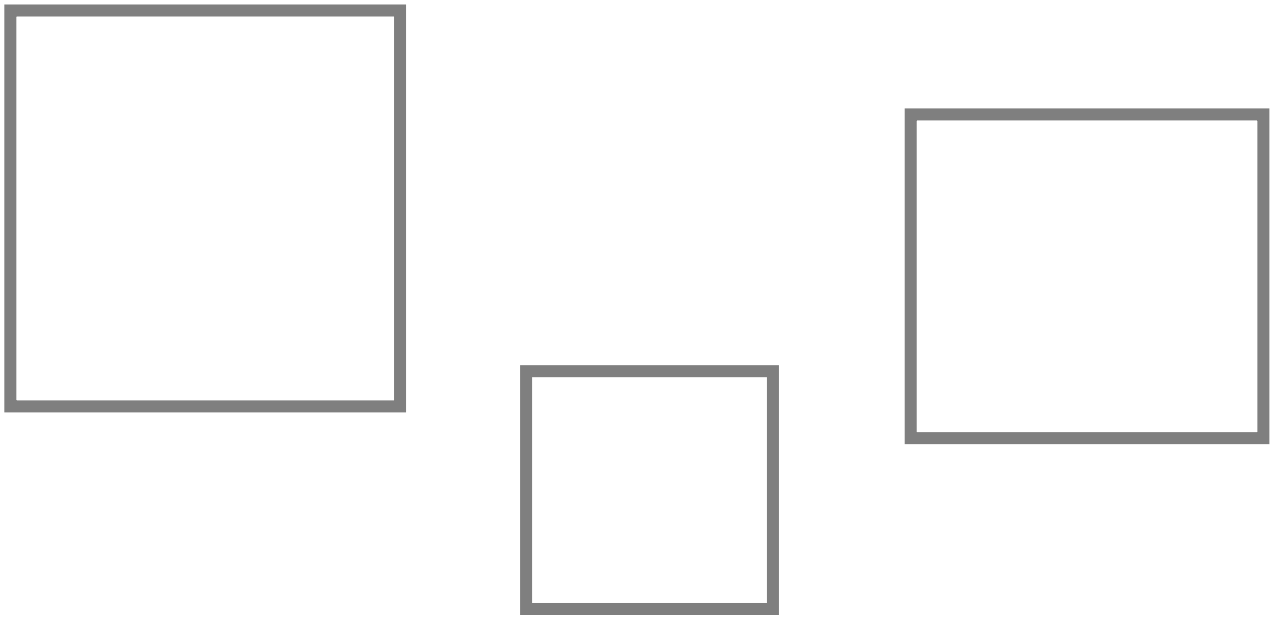

ضع علامة (✓) على شكل المربع

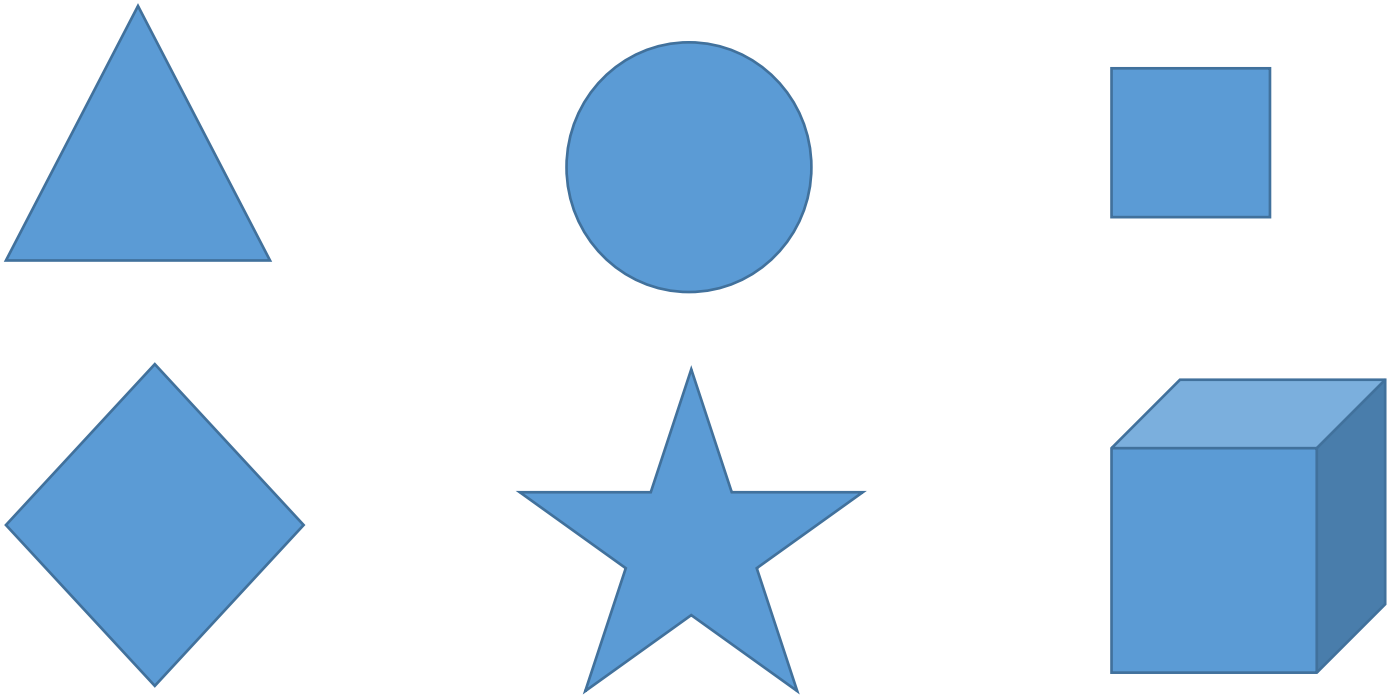

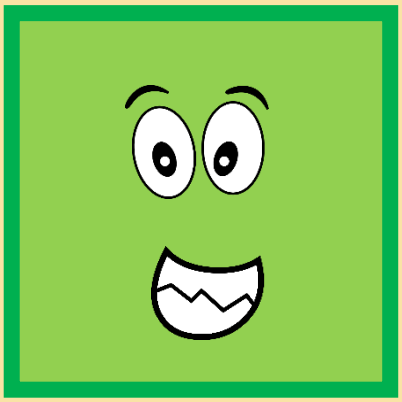

مربع

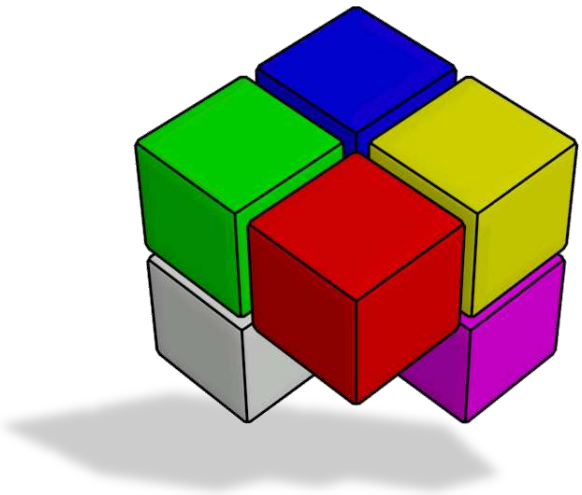

مرر قلمك على حدود الشكل ؟

إعداد و تصميم : @anshitha_17

اسمي

.....

.....

❖ يتوقع في نهاية الأنشطة :

- يتعلم الطفل أسماء الأشكال .
- يكتسب مهارة التصنيف .
- يتقن اكمال الشكل الناقص لكل شكل .

الأشكال الهندسية

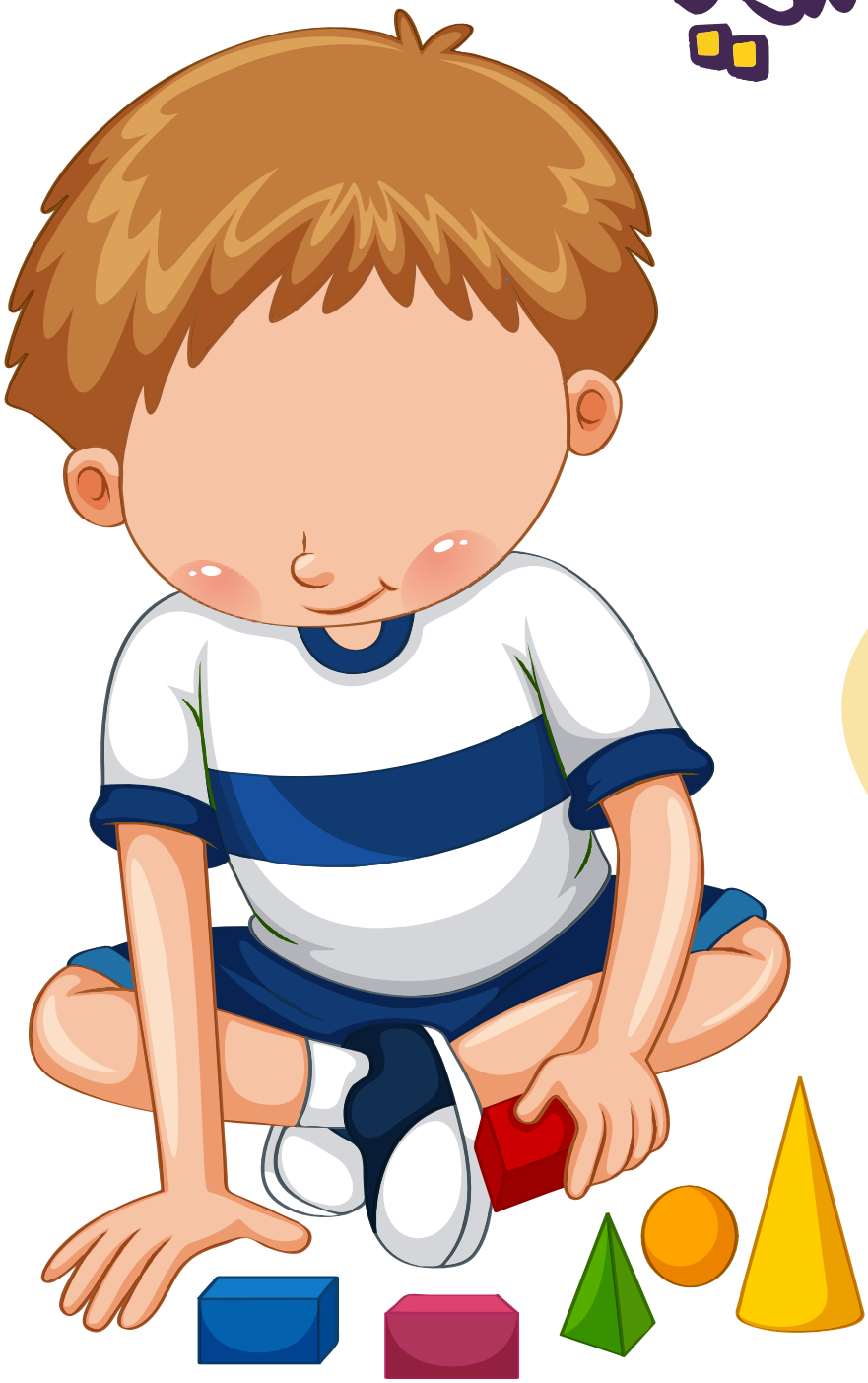

إعداد و تصميم :

anshitha