حلول
منصة مدرسية تعليمية

كتاب التمارين

الصف الاول الابتدائى

الفصل الاول

حلول
منصة مدرسية تعليمية

الفصل الاول

الفصل الثاني

الفصل الثالث

الفصل الرابع

الفصل الخامس

الفصل السادس

حلول
منصة مدرسية تعليمية

الفصل الاول

التصنيف و الانماط

حلول
منصة مدرسية تعليمية

١- التصنيف وفق خاصية واحدة

٢- التصنيف وفق أكثر من خاصية

٣- يساوى

٤- أكثر من ، أقل من

التصنيف وفق خاصية واحدة

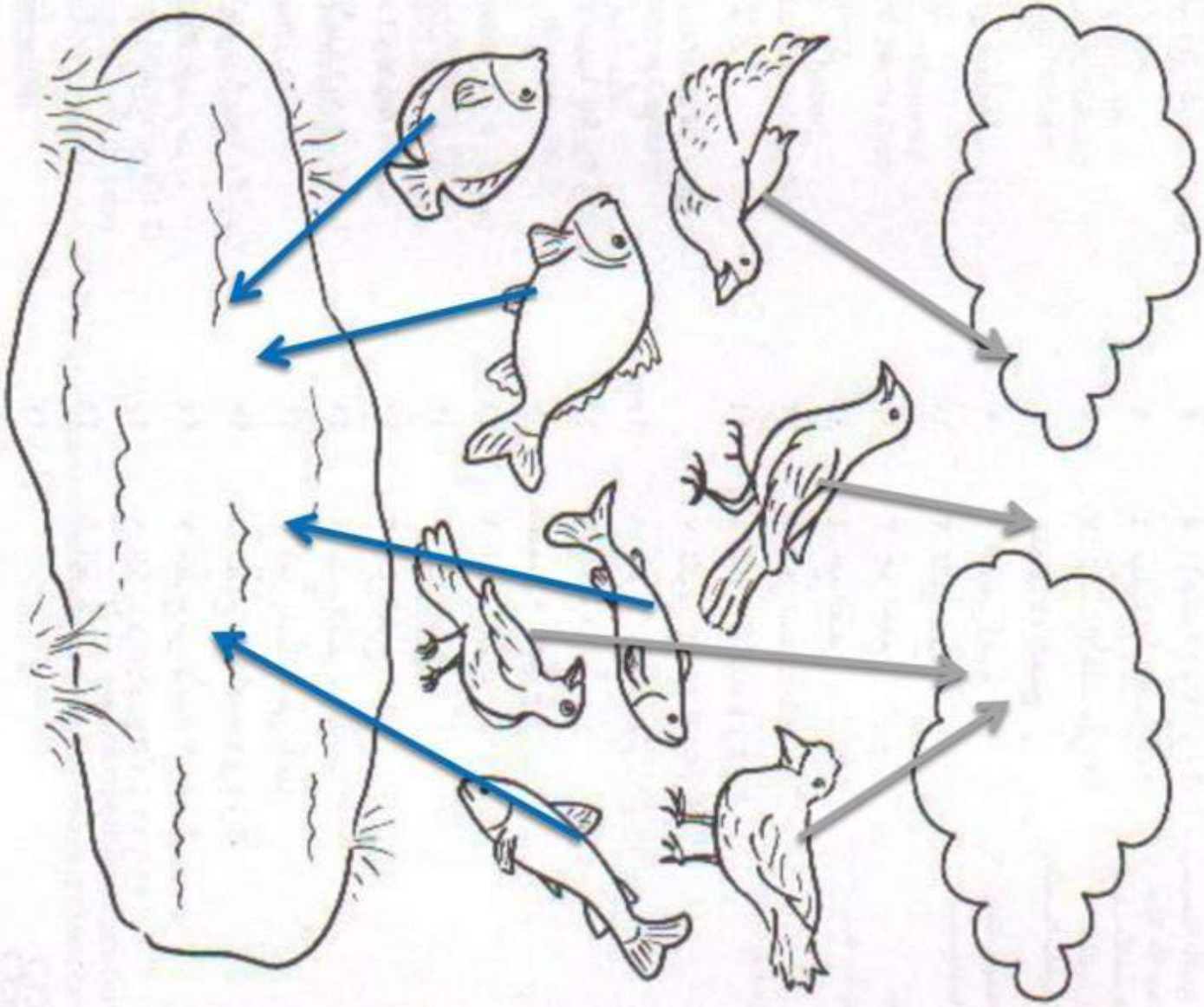

التصنيف وفق أكثر من خاصية

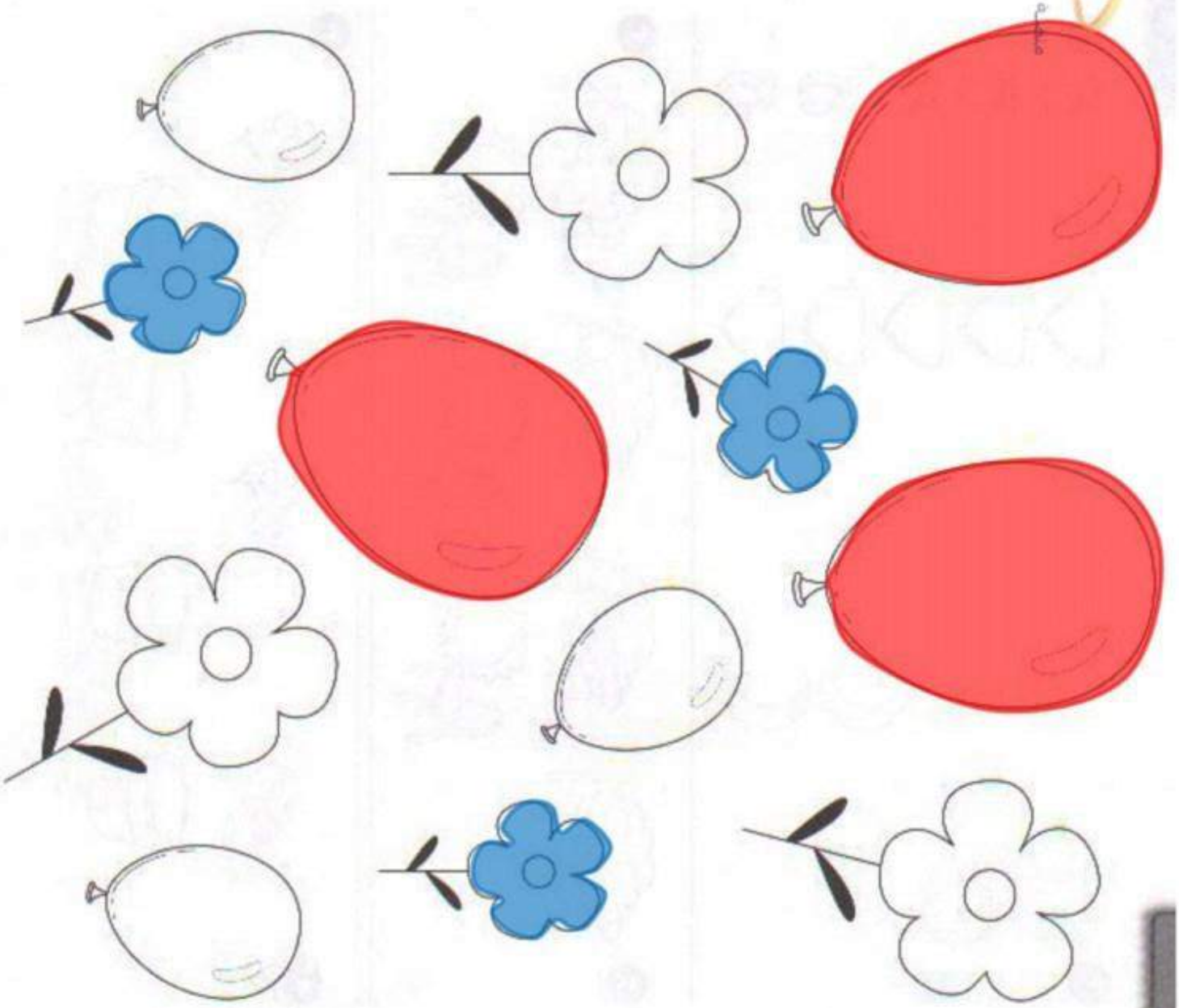

حلول
منصة مدرسية تعليمية

پیاوی

۱

۲

۳

أكثر من ، أقل من

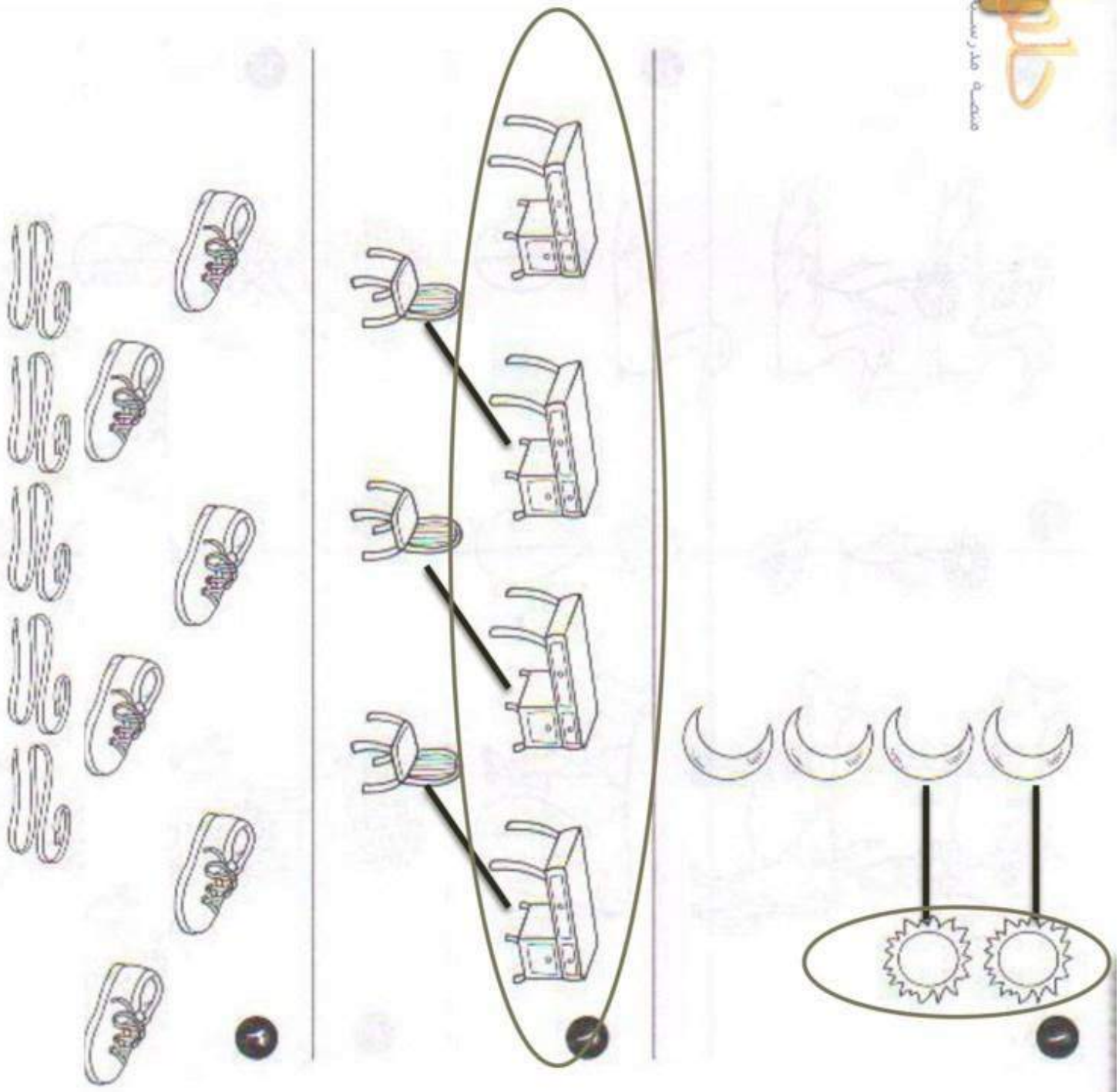

حلول
منصة مدرسية تعليمية

الفصل الثانى

الاعداد من ٠ الى ١٠

حلول
منصة مدرسية تعليمية

١-٢ الاعداد ١ و ٢ و ٣

٢-٢ قرأة الاعداد١ و ٢ و ٣ وكتابتها

٣-٢ العددان ٤ و ٥

٤-٢ قراءة العددين ٤ و ٥ و كتابتهما

٦-٢ قراءة العدد صفر و كتابته

حلول
منصة مدرسية تعليمية

الأشكال ٢ و ٣

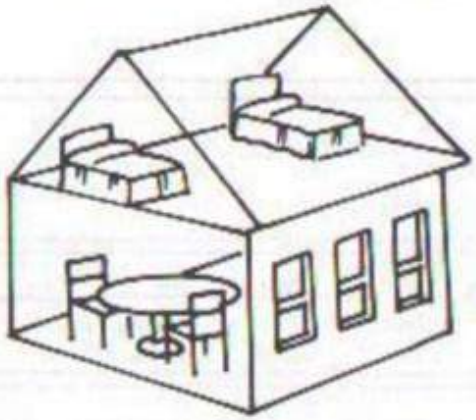

١

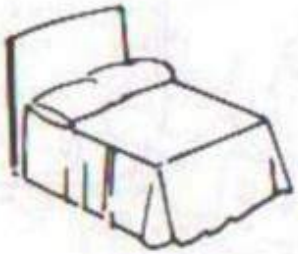

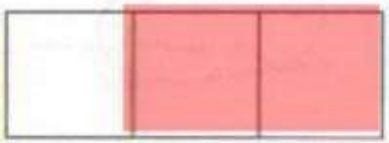

٢

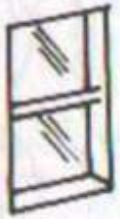

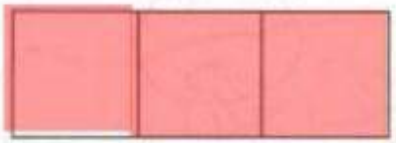

٣

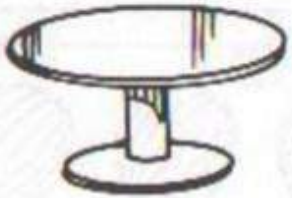

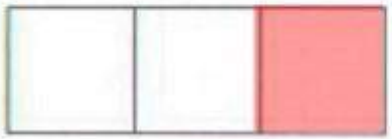

٤

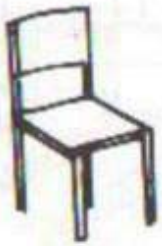

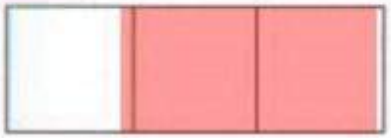

قرأة الاعداد ١ و ٢ و ٣ وكتابتها

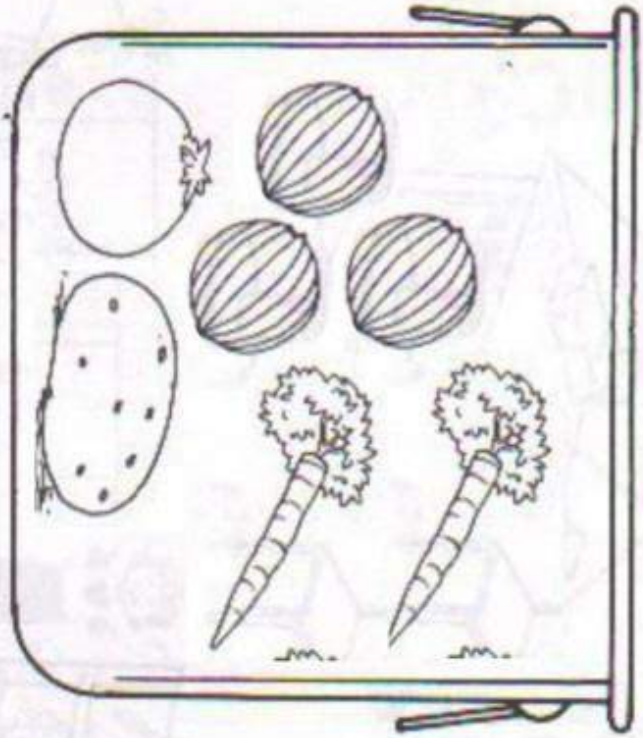

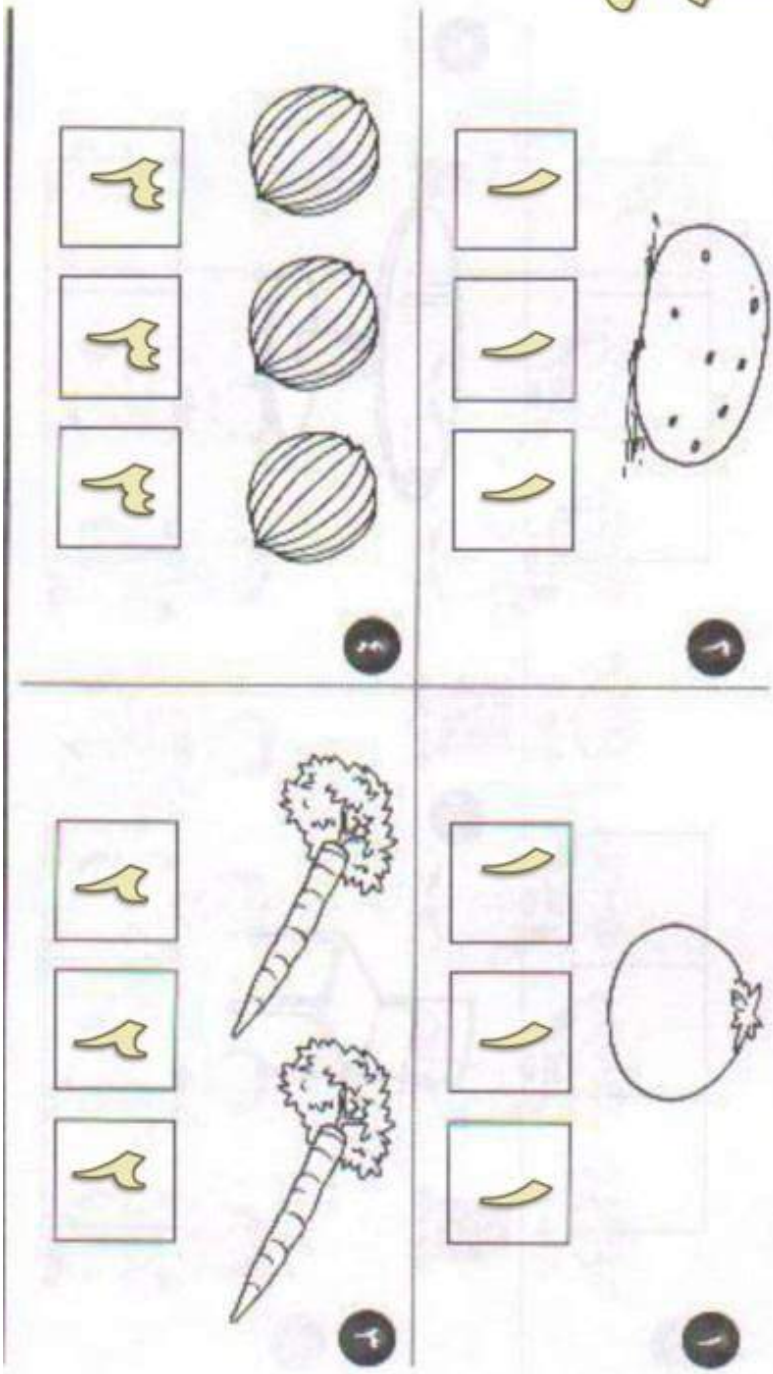

حلول
منصة مدرسية تعليمية

العددان ٤ و ٥

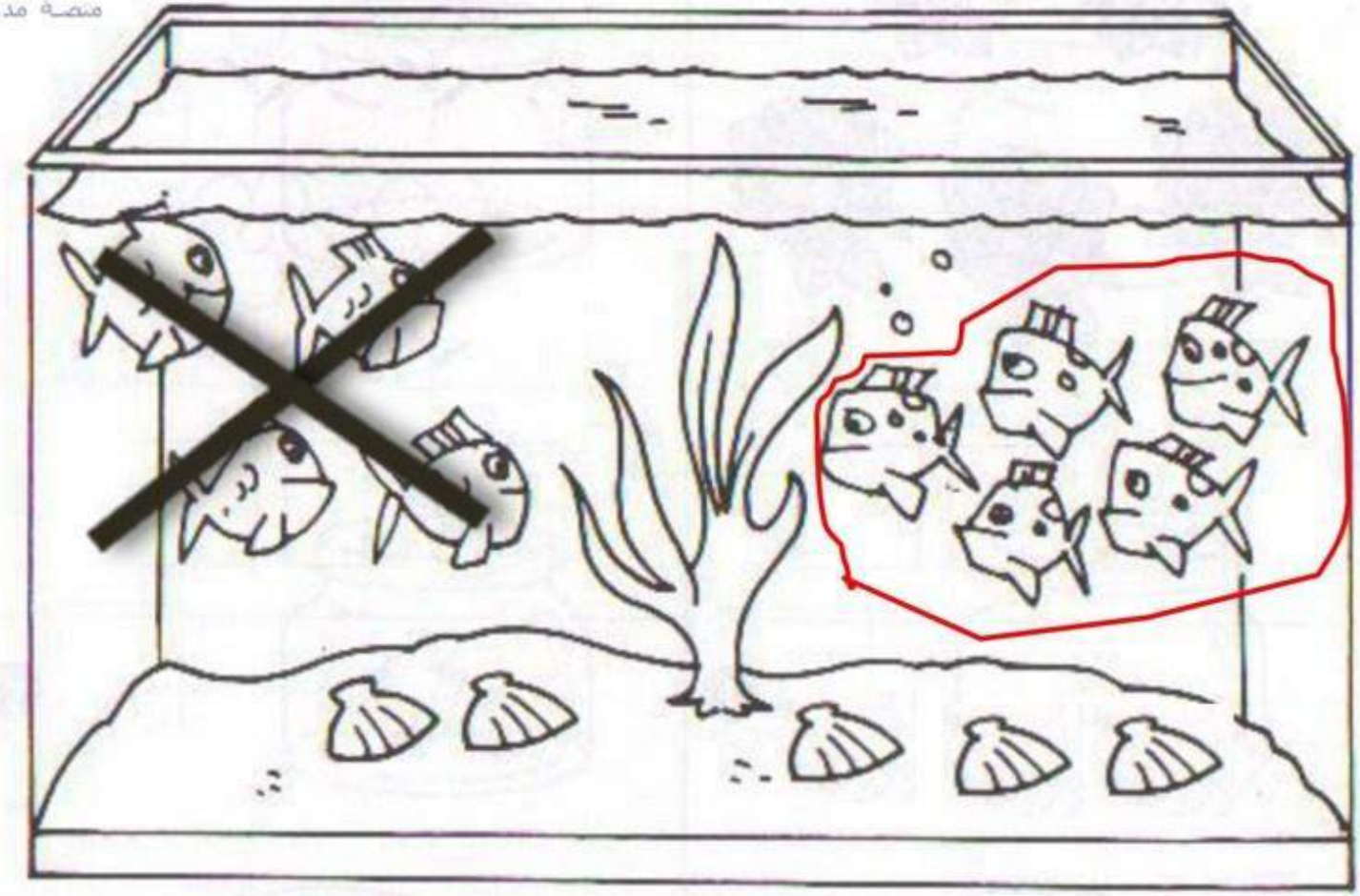

قراءة العددين ٤ و ٥ وكتابتهما

١

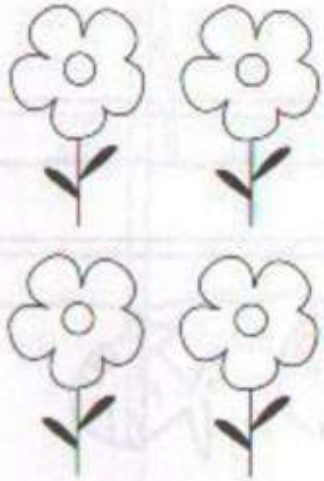

٤ ٤ ٤

٢

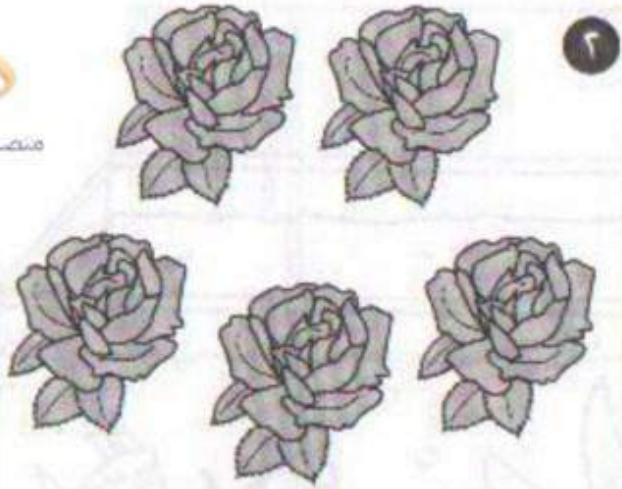

٥ ٥ ٥

٣

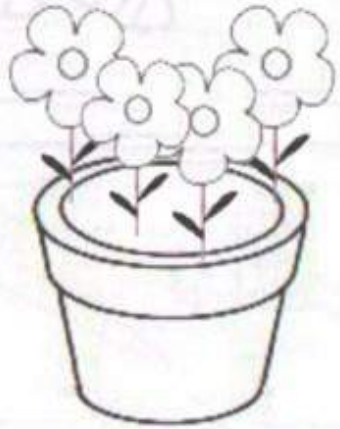

٤ ٤ ٤

٤

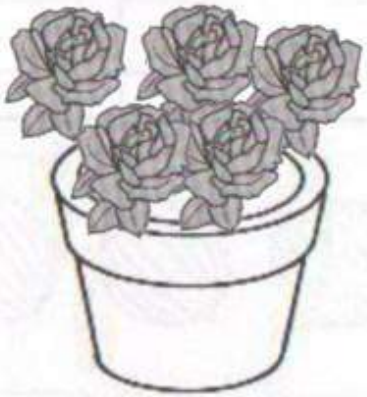

٥ ٥ ٥

حلول
منصة مدرسية تعليمية

قراءة العدد صفر و كتابته

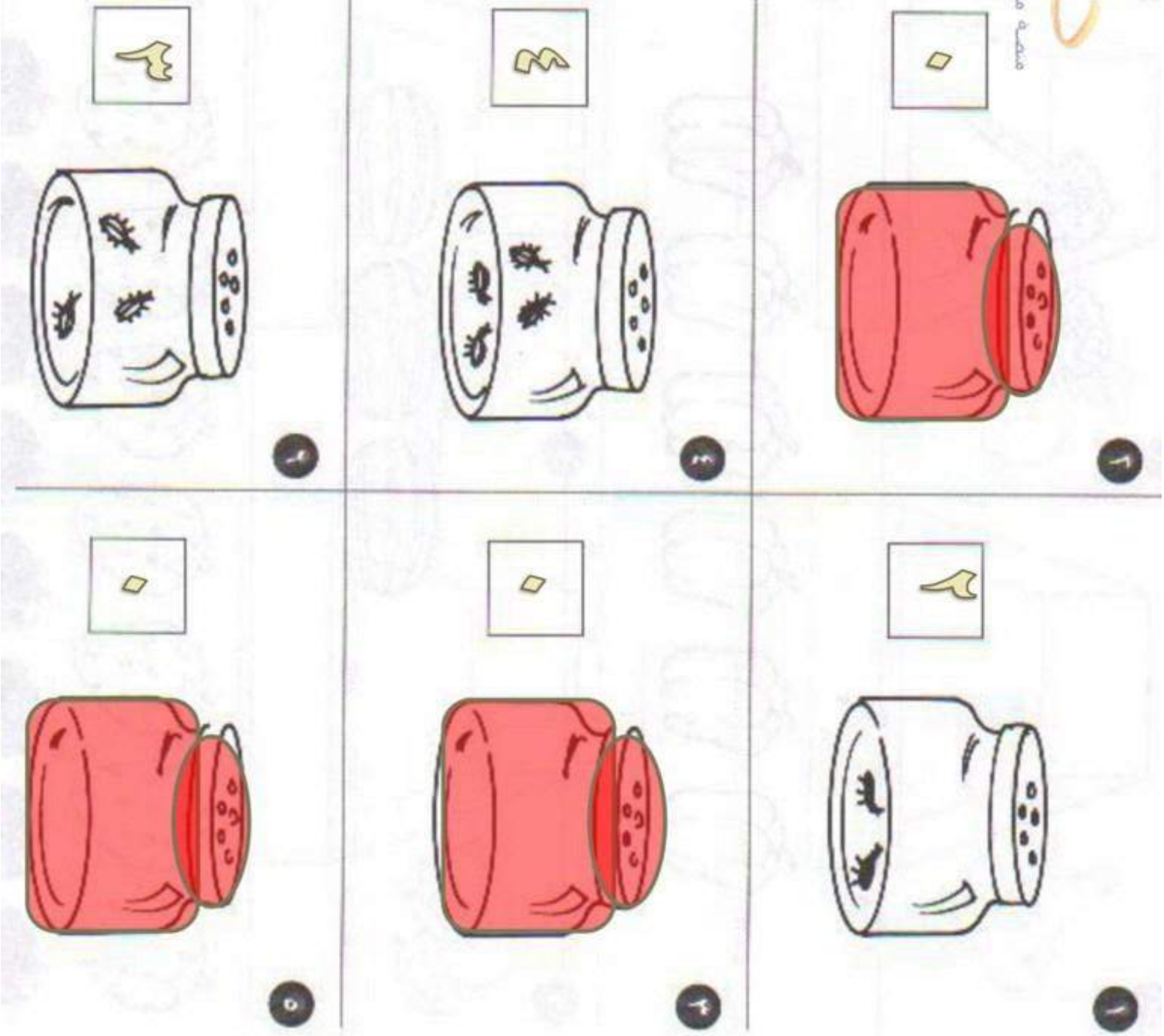

حلول
منصة مدرسية تعليمية

الفصل الثالث

الاعداد حتى ٢٠

حلول
منصة مدرسية تعليمية

١-٣ فوق و تحت

٢-٣ أعلى و أوسط و أسفل

٣-٣ قبل و بعد

٤-٣ تحديد الانماط

٥-٣ إنشاء الانماط

٦-٣ إنشاء الانماط

فوق و تحت

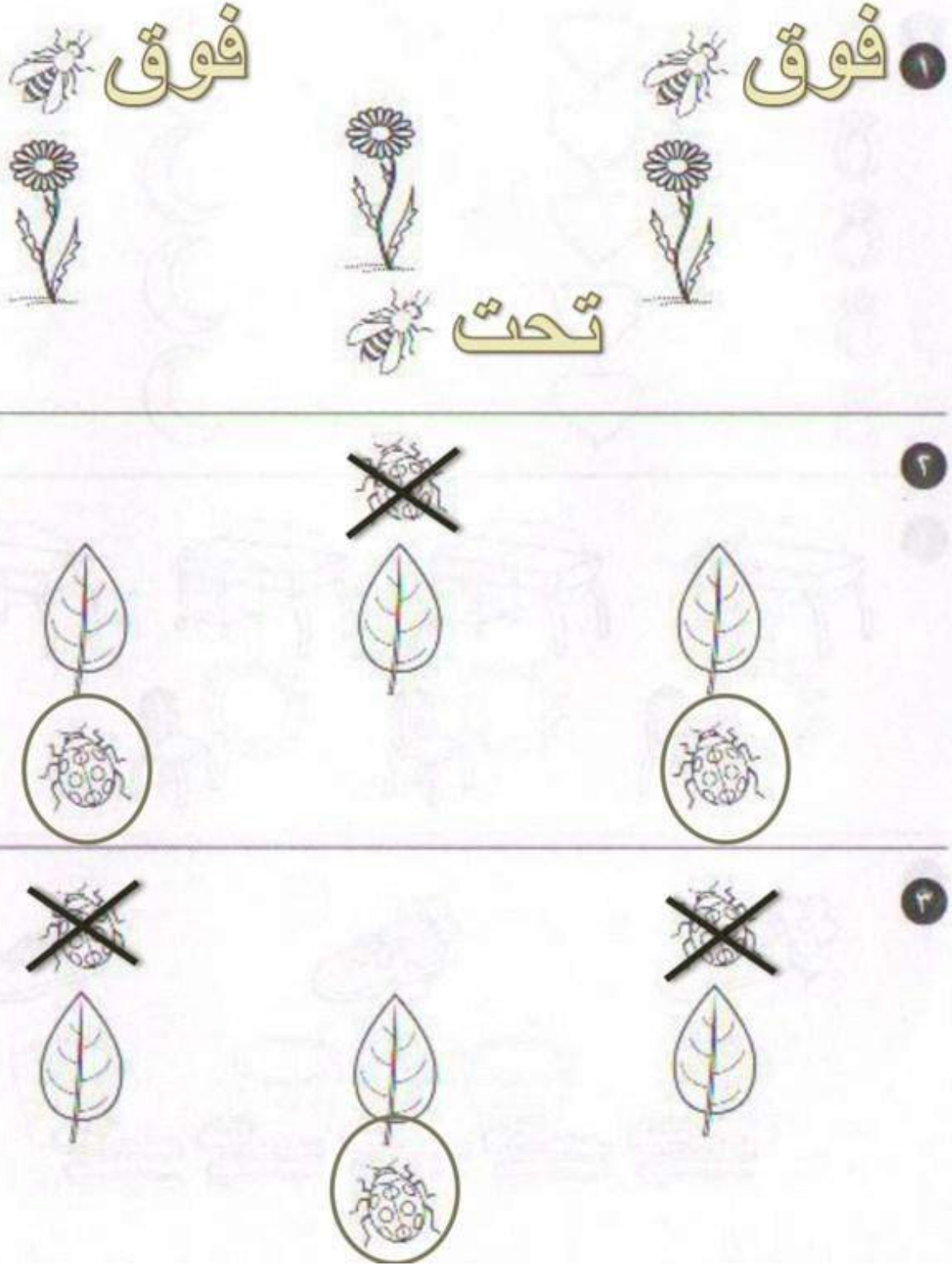

حلول
منصة مدرسية تعليمية

أعلى و أوسط و أسفل

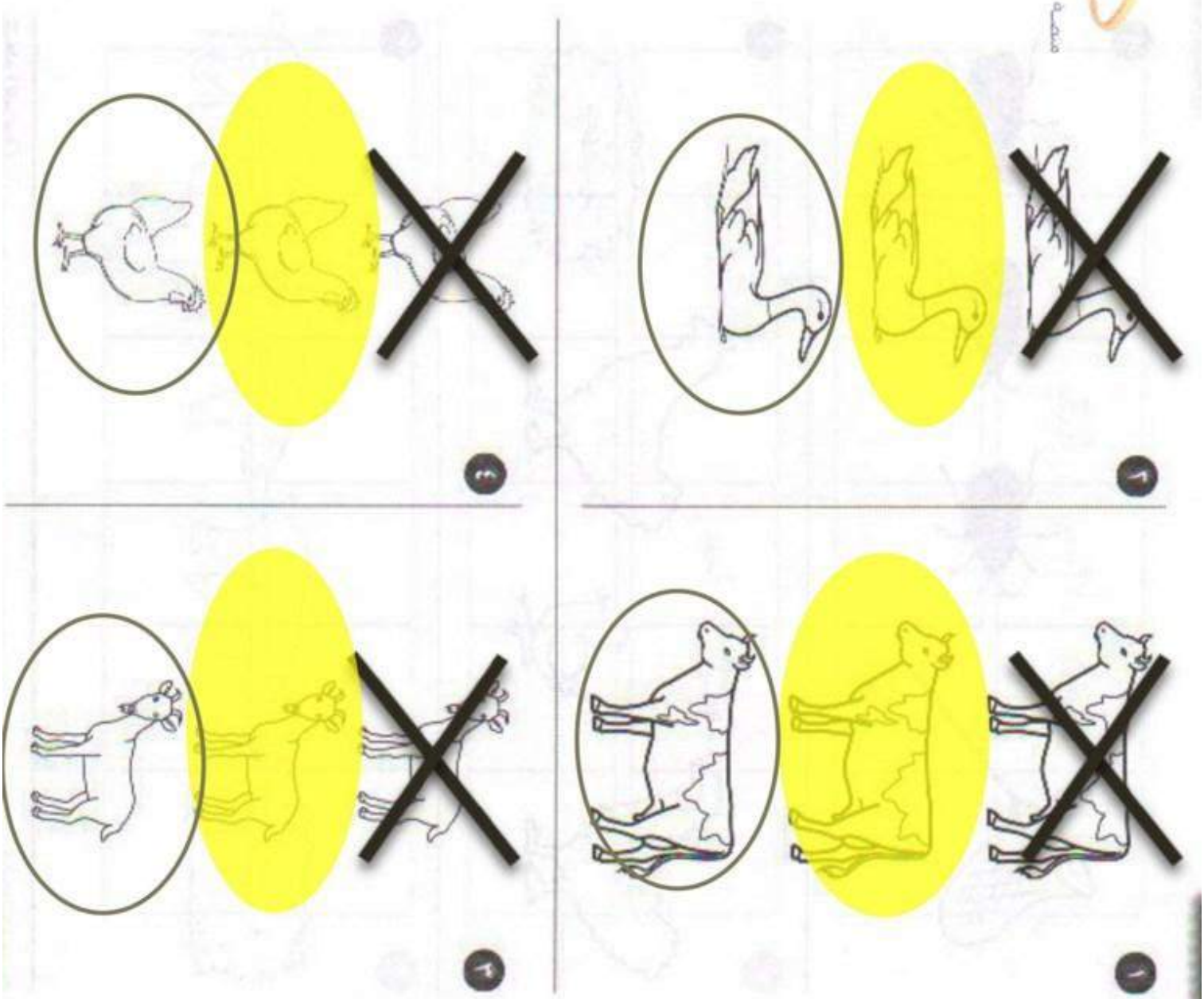

حلول
منصة مدرسية تعليمية

قبل و بعد

١

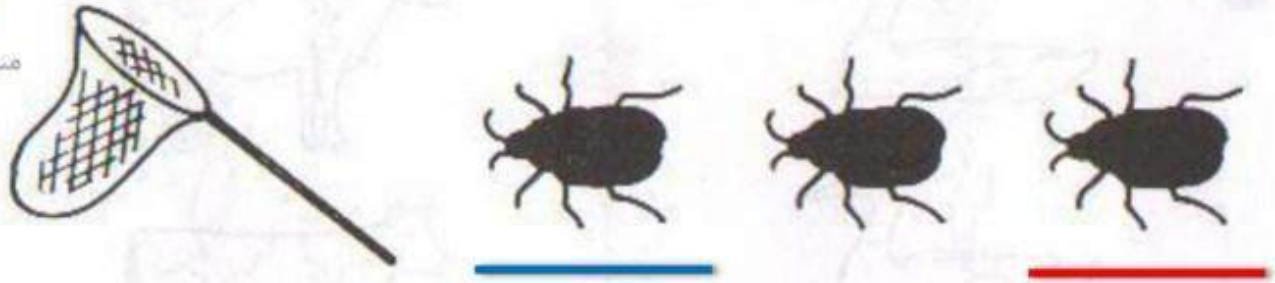

٢

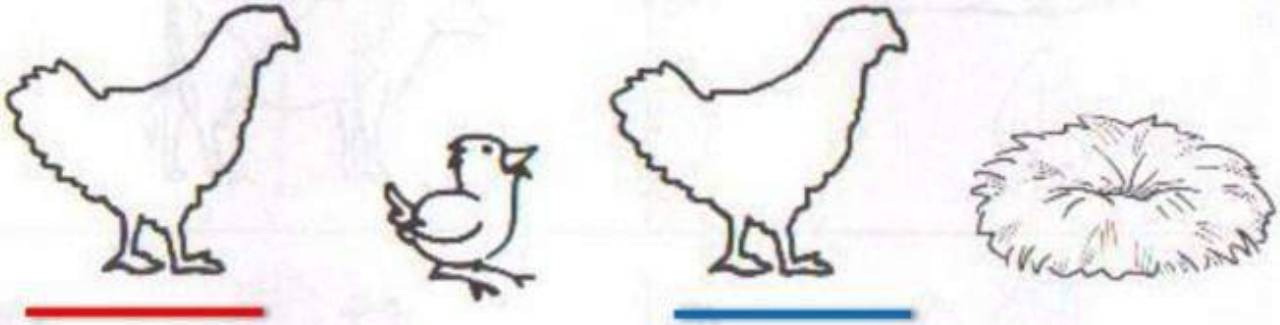

٣

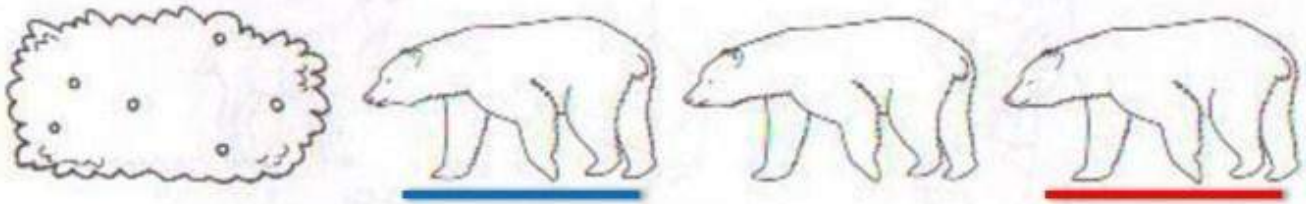

تحديد الأنماط

١

أحمر	أزرق	أحمر	أزرق		

٢

أصفر	أخضر	أخضر			

٣

حلول
منصة مدرسية تعليمية

إنشاء الانماط

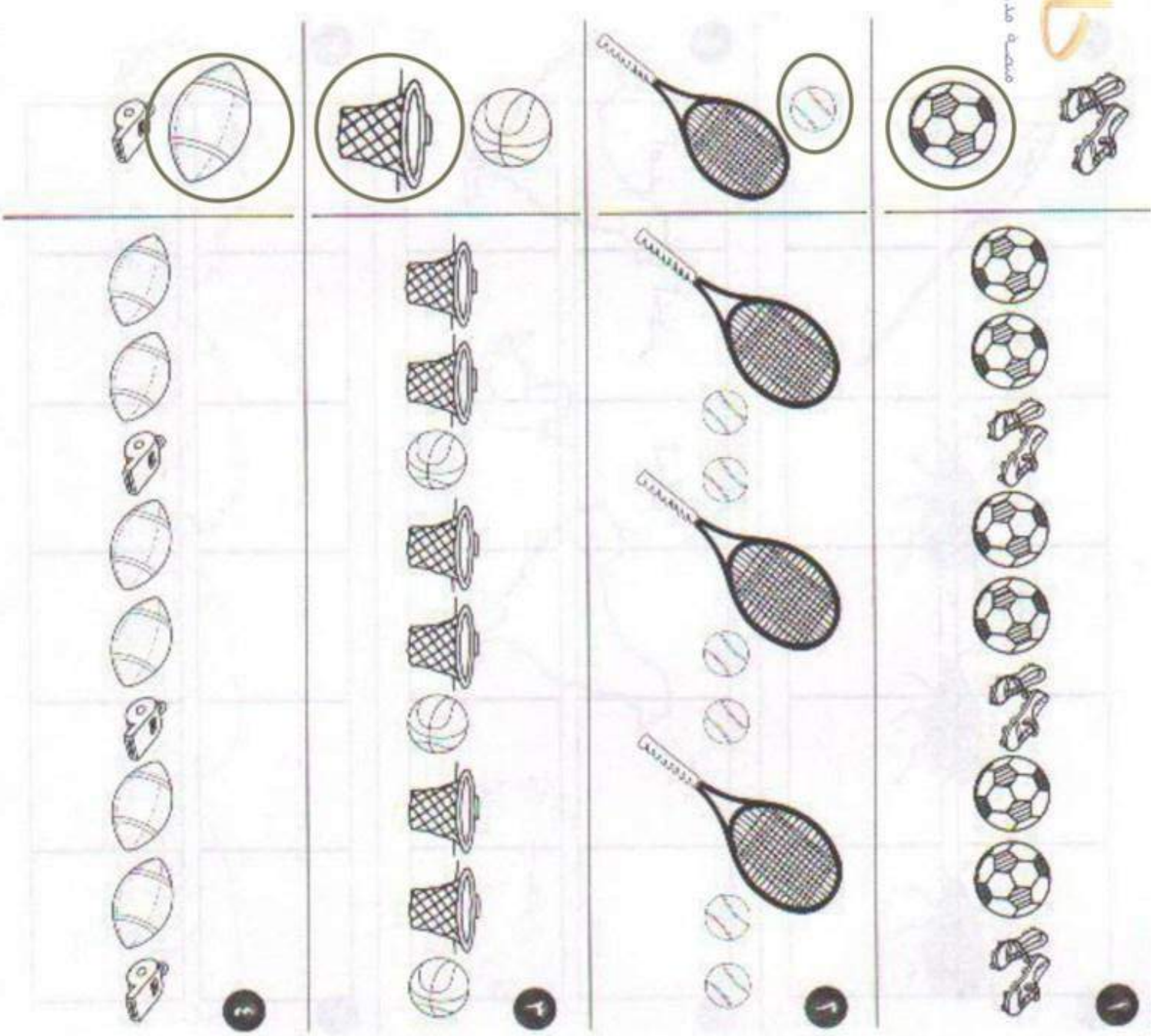

إنشاء الأنماط

١

٢

٣

٤

حلول
منصة مدرسية تعليمية

حلول
منصة مدرسية تعليمية

الفصل الرابع

الجمع

حلول
منصة مدرسية تعليمية

٤-١	الاعداد ٦ و ٧ و ٨
٤-٢	قراءة الاعداد ٦ و ٧ و ٨ و كتابتها
٤-٣	العددان ٩ و ١٠
٤-٤	قراءة الاعداد ٩ و١٠ و كتابتها
٤-٥	مقارنة الاعداد حتى ١٠
٤-٦	ترتيب الاعداد حتى ١٠
٤-٧	العدد الترتيبى

الأعداد ٦ و ٧ و ٨

١

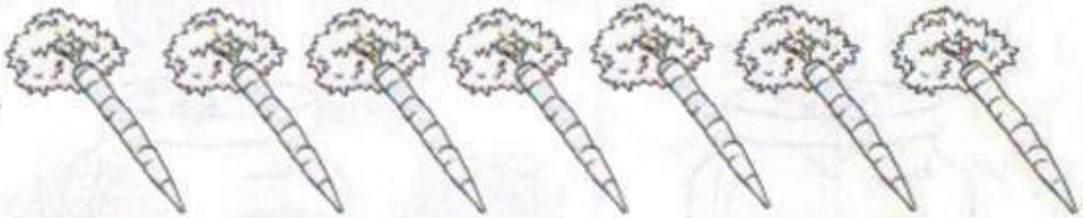

٢

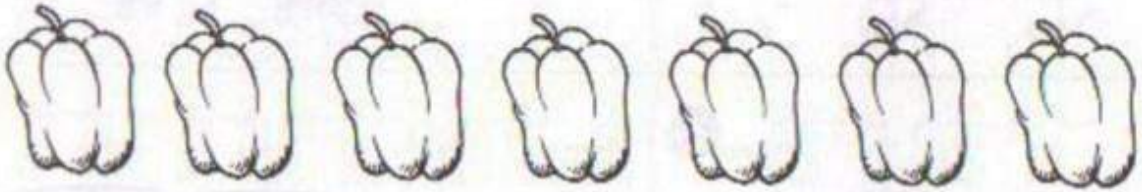

٣

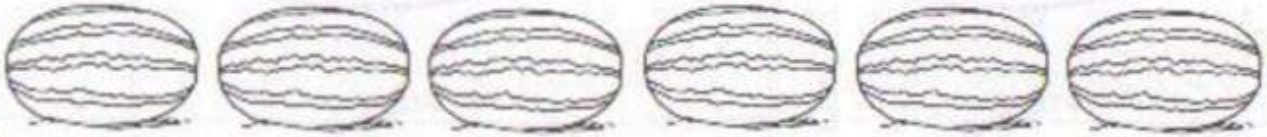

٤

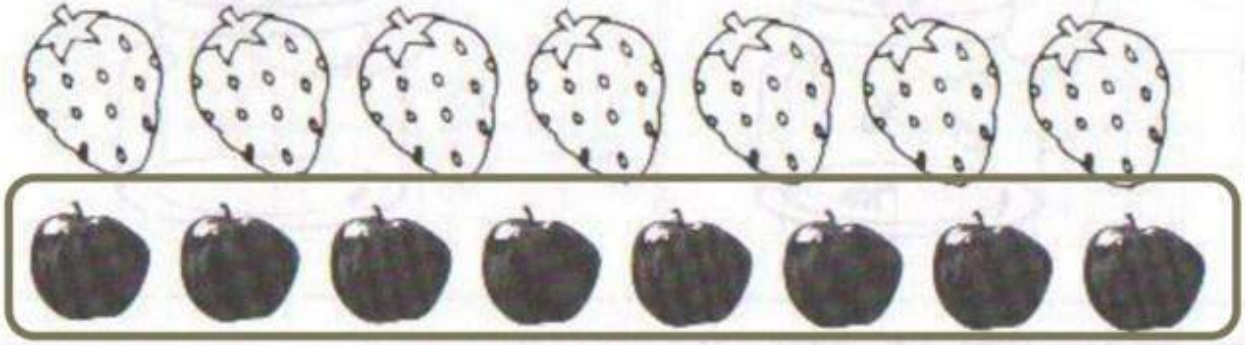

قراءة الأعداد ٦ و ٧ و ٨ و ٩

كتابتها

١

٨

٢

٦

٣

٧

٤

٨

حلول
منصة مدرسية تعليمية

العددان ٩ و ١٠

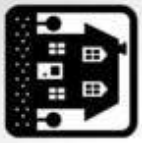

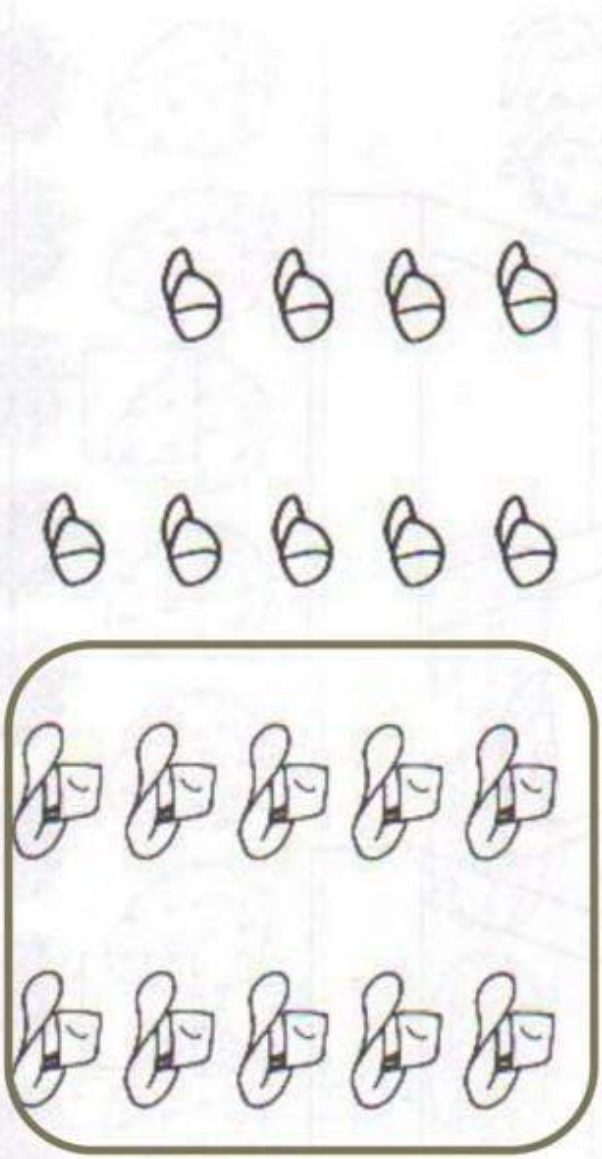

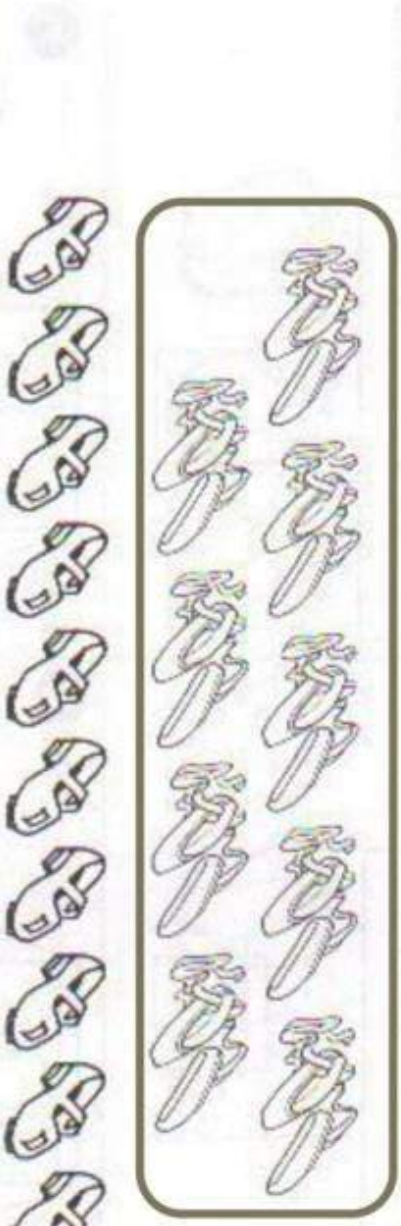

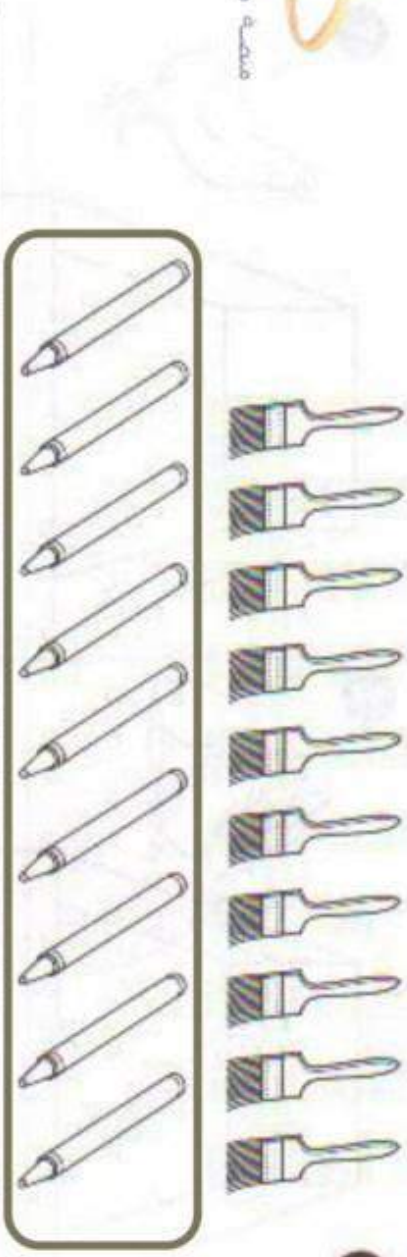

قراءة الأعداد ٩ ، ١٠

كتابة

١

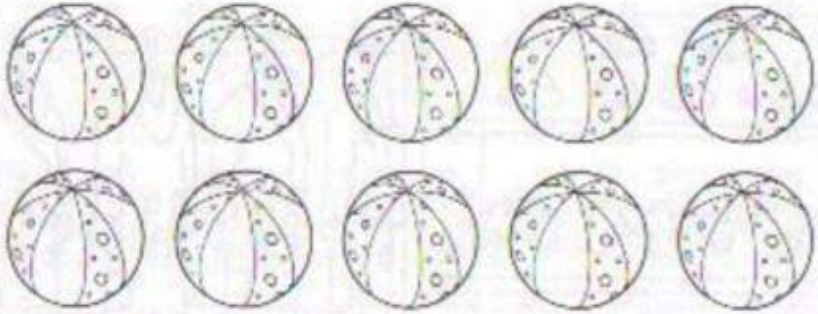

١٠ ١٠

٢

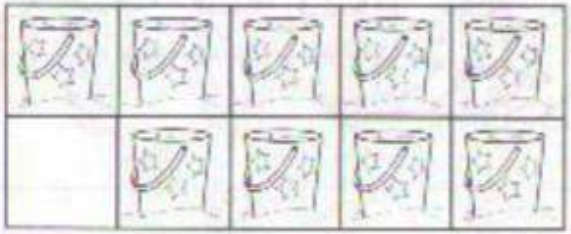

٩ ٩ ٩

٣

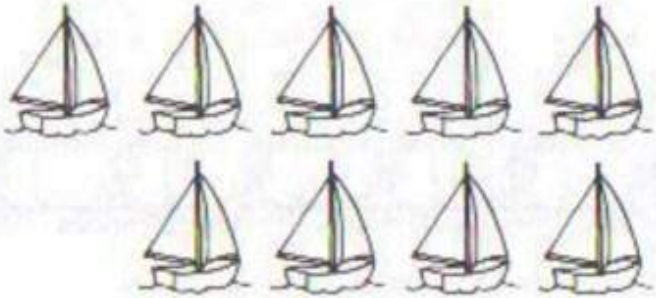

٩ ٩

٤

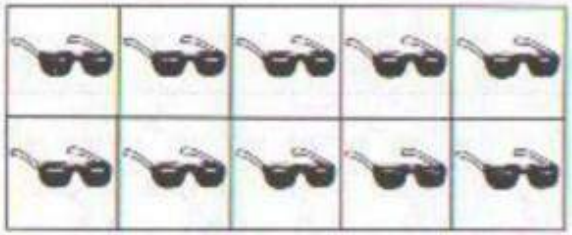

١٠ ١٠ ١٠

مقارنة الأعداد حتى ١٠

١

٢

٣

٤

حلول
منصة مدرسية تعليمية

ترتيب الأعداد حتى ١٠

١

٨	٩	١٠

٢

٣	٤	٥

٣

٥	٦	٧

٤

١	٢	٣

حلول
منصة مدرسية تعليمية

حلول
منصة مدرسية تعليمية

العدد الترتيبي

١

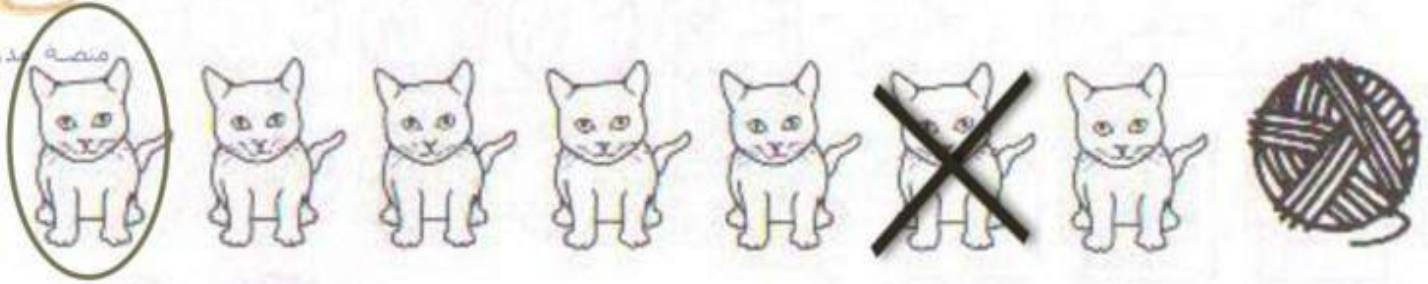

٢

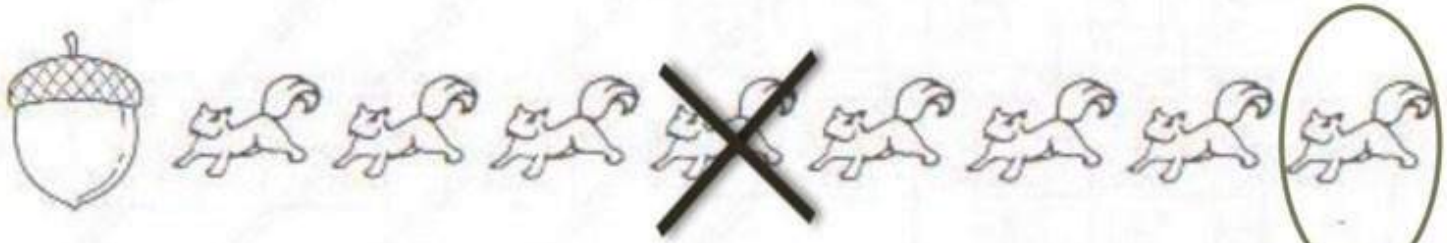

٣

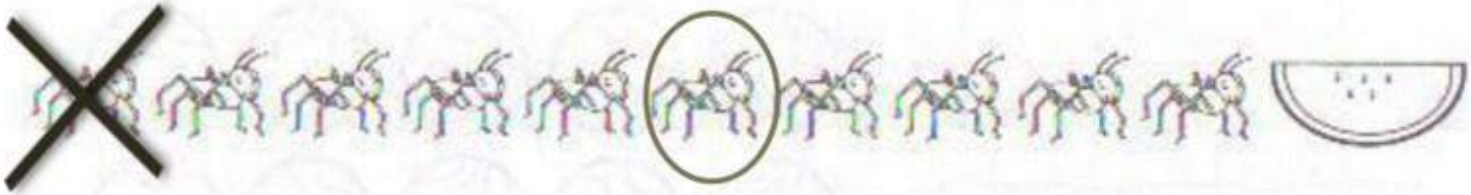

حلول
منصة مدرسية تعليمية

الفصل الخامس

الطرح

حلول
منصة مدرسية تعليمية

٥-١ العددان ١١ و ١٢

٥-٢ الاعداد ١٣ و ١٤ و ١٥

٥-٣ العددان ١٦ و ١٧

٥-٤ أحل المسألة : أبحث عن نمط

٥-٥ الاعداد ١٨ و ١٩ و ٢٠

٥-٦ مقارنة الاعداد حتى ٢٠

٥-٧ ترتيب الاعداد حتى ٢٠

العددان ١١ و ١٢

١

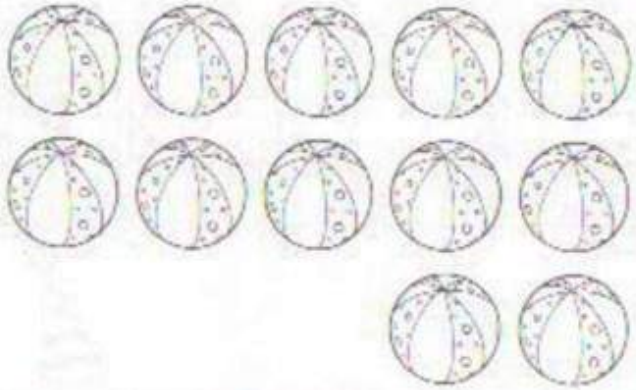

١٢ ١٢ ١٢

٢

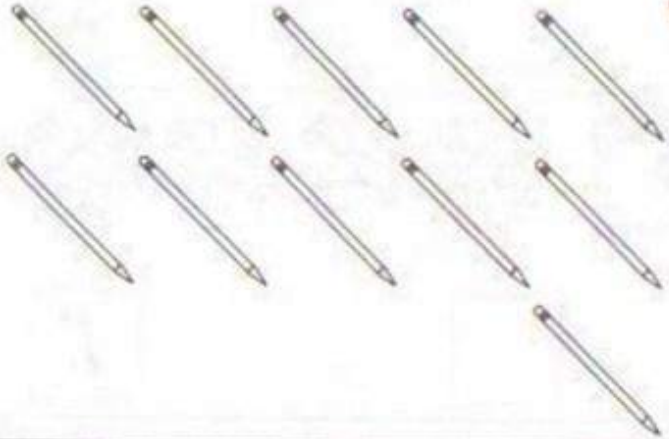

١١ ١١ ١١

٣

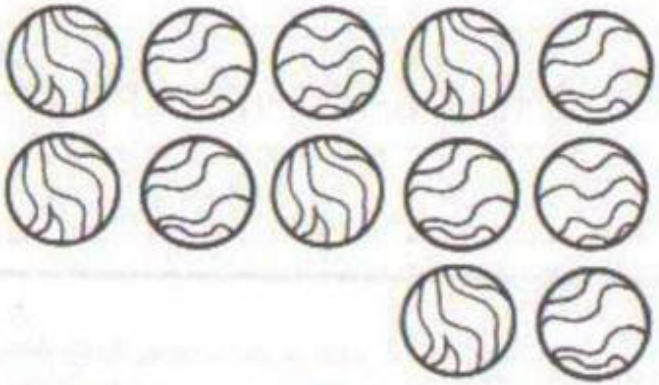

١٢ ١٢ ١٢

حلول
منصة مدرسية تعليمية

الأعداد ١٣ و ١٤ و ١٥

١

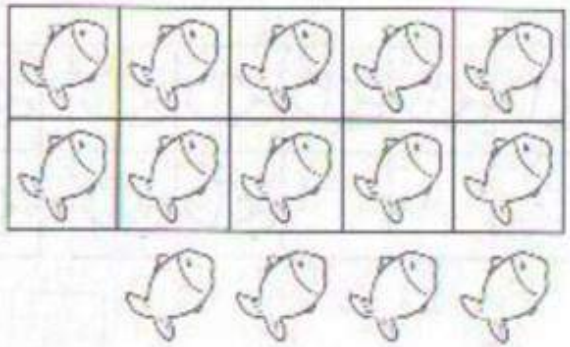

١٤ ١٤ ١٤

٢

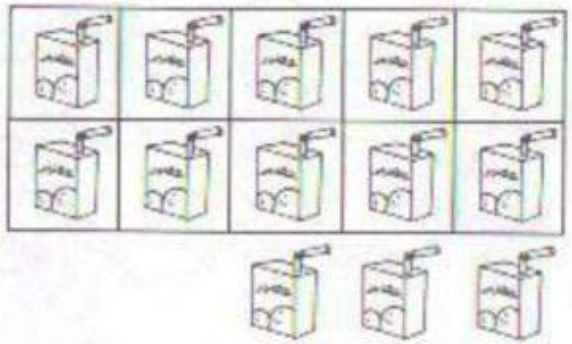

١٣ ١٣ ١٣

٣

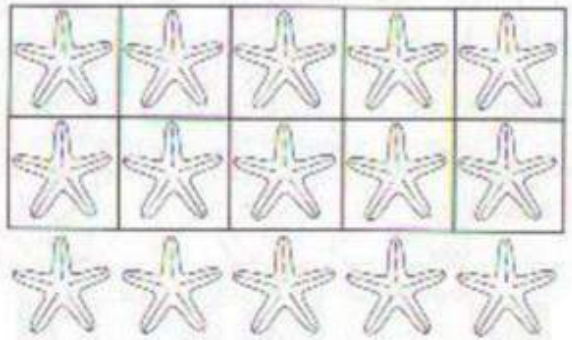

١٥ ١٥ ١٥

حلول
منصة مدرسية تعليمية

العددان ١٦ و ١٧

١

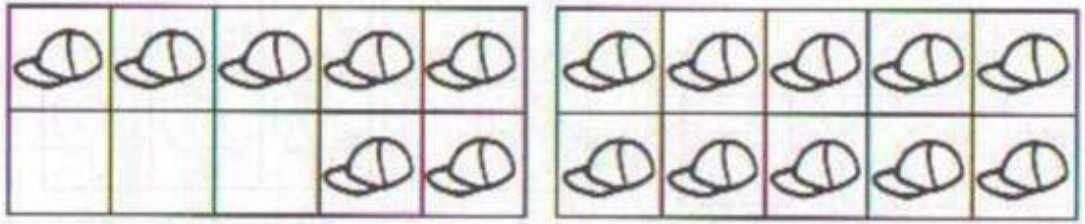

١٧

٢

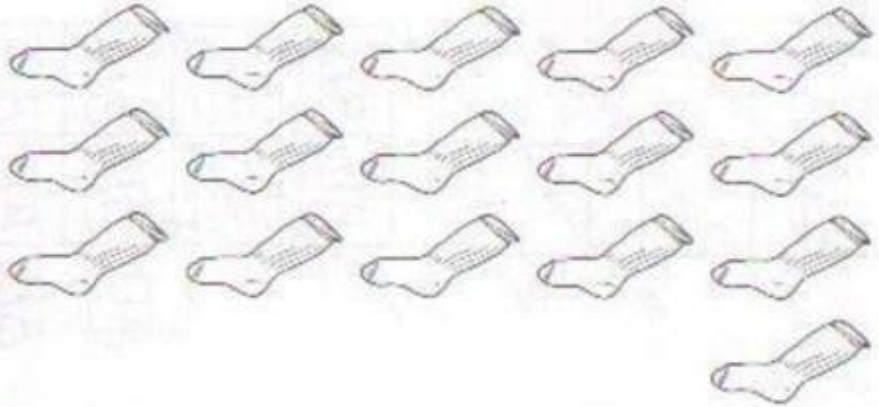

١٦

٣

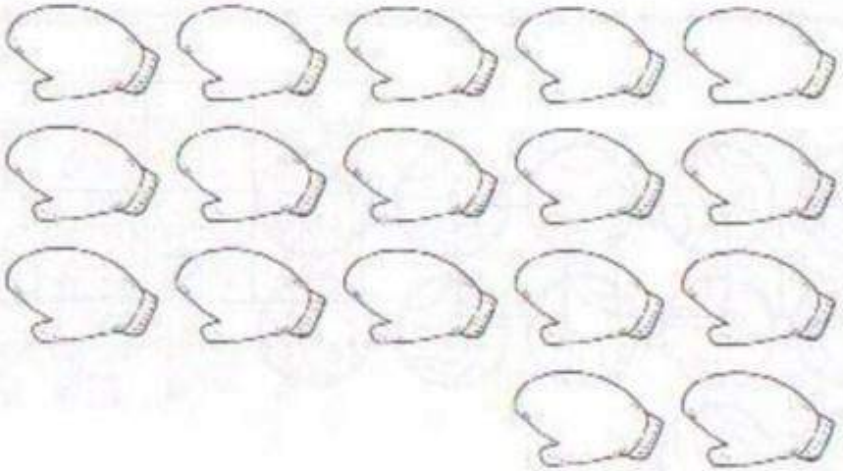

١٧

أحل المسألة : أبحث عن نمط

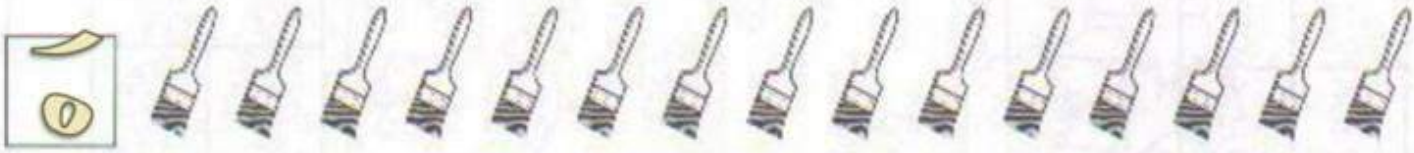

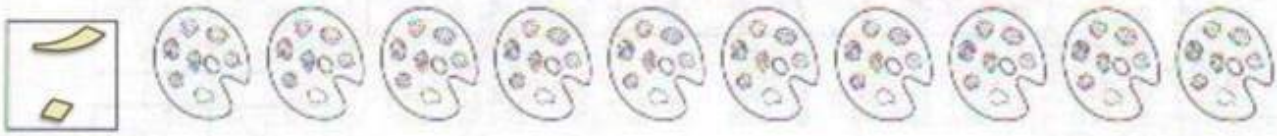

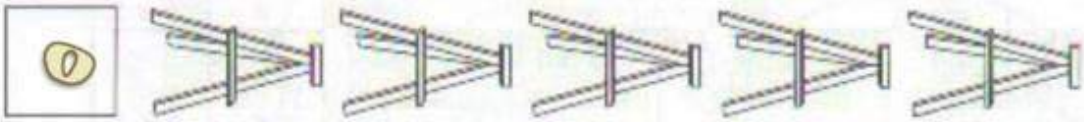

حلول
صفحة مدرسية تعليمية

الأعداد ١٧ و ١٨ و ١٩ و ٢٠

١

١٩

٢

١٨

٣

٢٠

حلول
منصة مدرسية تعليمية

مقارنة الاعداد حتى ٢٠

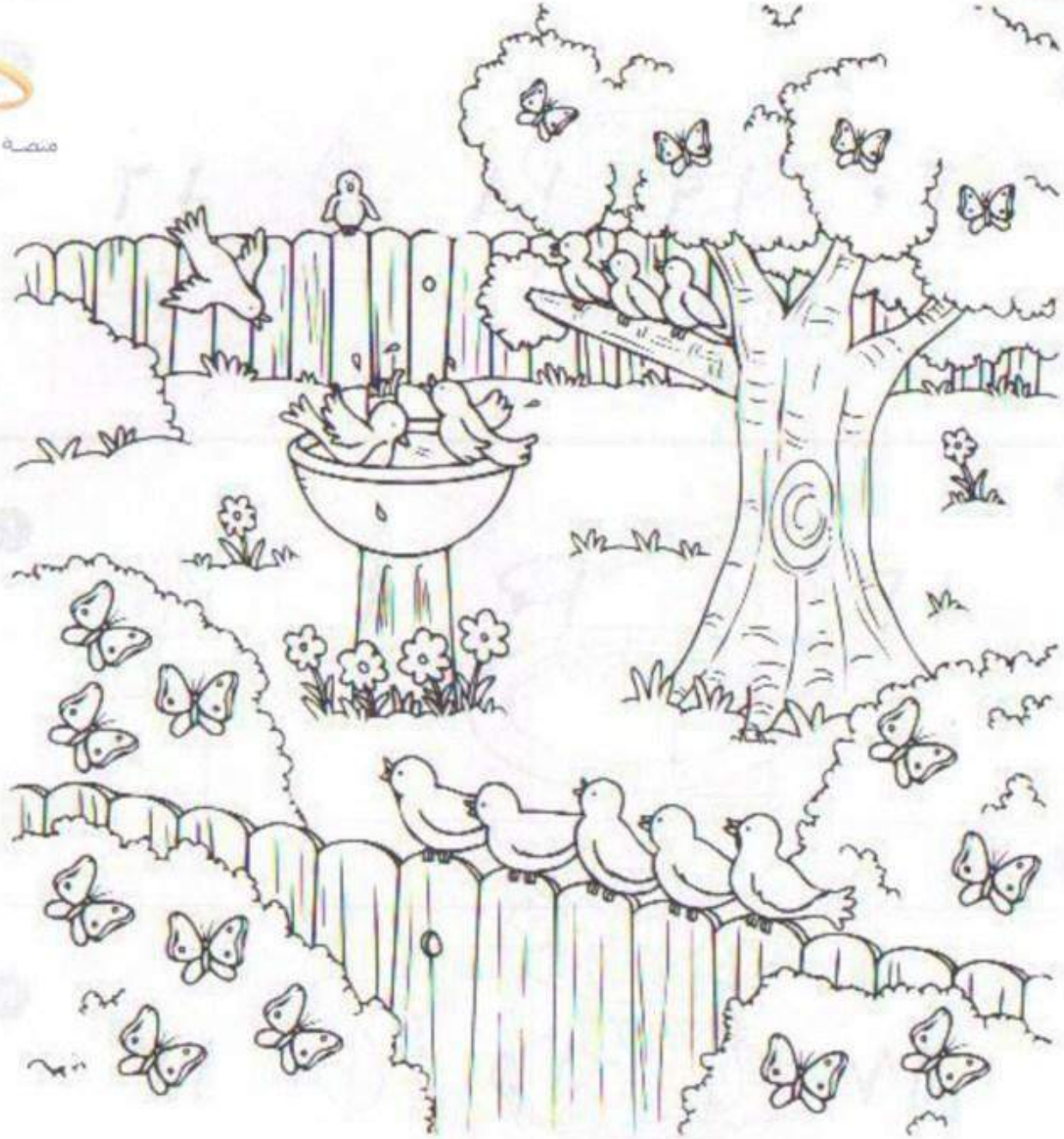

١٢ ١٥

حلول
منصة مدرسية تعليمية

ترتيب الأعداد حتى ٢٠

١

١٦ ١٨ ١٩ ٢٠

١٧

٢

٩ ١٠ ١٢

٨ ١١

٣

١٣ ١٥ ١٧

١٤ ١٦

حلول
منصة مدرسية تعليمية

الفصل السادس

الجمع

حلول
منصة مدرسية تعليمية

٦-١ قصص الجمع

٦-٢ تمثيل الجمع

٦-٣ جمل الجمع

٦-٤ جمع الصفر

٦-٥ أحل المسألة : أمثلها

٦-٦ تكوين الاعداد ٤ و ٥ و ٦

٦-٧ تكوين الاعداد ٧ و ٨ و ٩

٦-٨ تكوين الاعداد ١٠و١١و ١٢

٦-٩ الجمع الرأسى

حلول
منصة مدرسية تعليمية

قصص الجبر

١

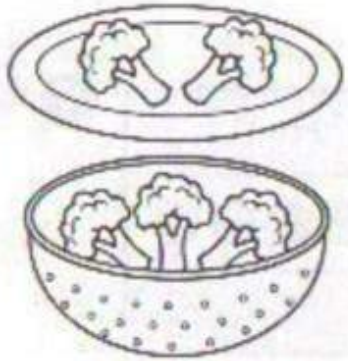

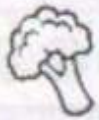

٥ .....

٢

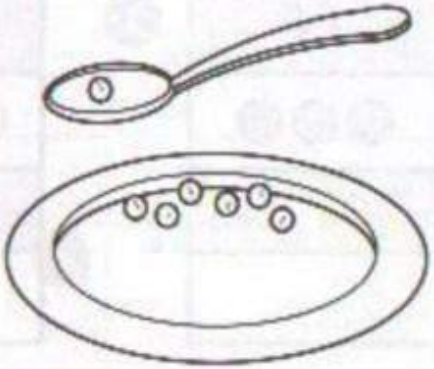

٧ .....

٣

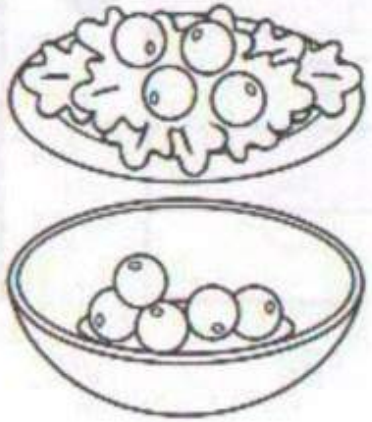

٩ .....

دلوعة
منصة مدرسية تعليمية

تمثيل الجمع

١

جُزْءٌ	جُزْءٌ
●●●●	○
الكُلُّ	
٥	

٢

جُزْءٌ	جُزْءٌ
●●●●●●	○○○
الكُلُّ	
٩	

٣

جُزْءٌ	جُزْءٌ
●●	○○○○
الكُلُّ	
٦	

٤

جُزْءٌ	جُزْءٌ
●●●	○○○○○
الكُلُّ	
٨	

٥

جُزْءٌ	جُزْءٌ
●●●	○○○○○
الكُلُّ	
٨	

٦

جُزْءٌ	جُزْءٌ
●	○○○
الكُلُّ	
٤	

منصة مدرسة تعليمية

جمع

١

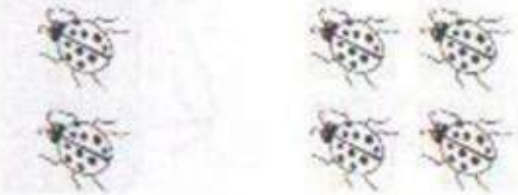

٤ + ٢ = ٦

٢

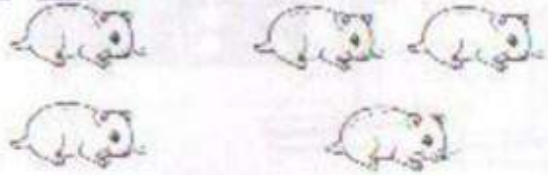

٣ + ٢ = ٥

٣

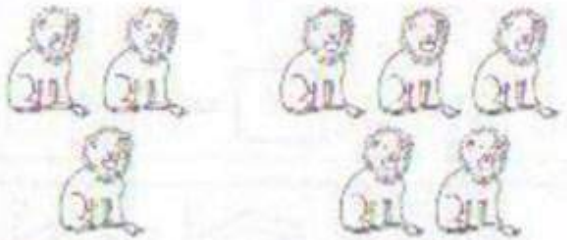

٥ + ٣ = ٨

٤

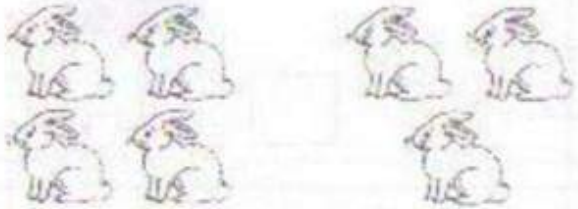

٣ + ٤ = ٧

حلول
منصة مدرسية تعليمية

جمع الصفر

١ 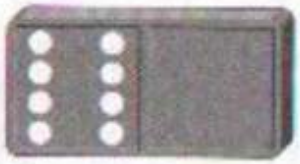

٠ + ٨ = ٨

٢ 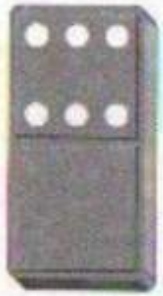

٦ + ٠ = ٦

٣ 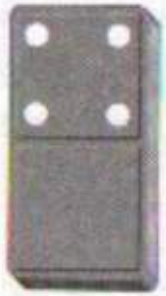

٠ + ٤ = ٤

٤ 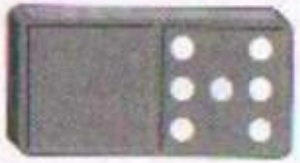

٧ + ٠ = ٧

٥ ٠ + ٥ = ٥

٦ ٣ + ٠ = ٣

٧ ٠ + ٩ = ٩

٨ ١ + ٠ = ١

حلول
منصة مدرسية تعليمية

أحل المسألة : أمثلها

١

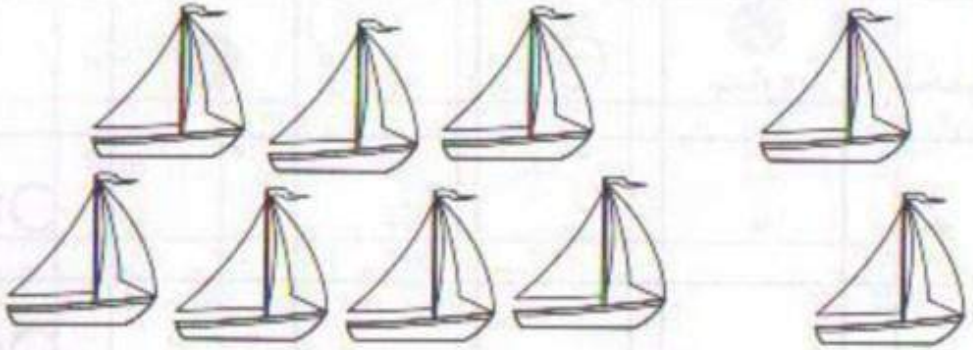

٢ + ٧ = ٩

٢

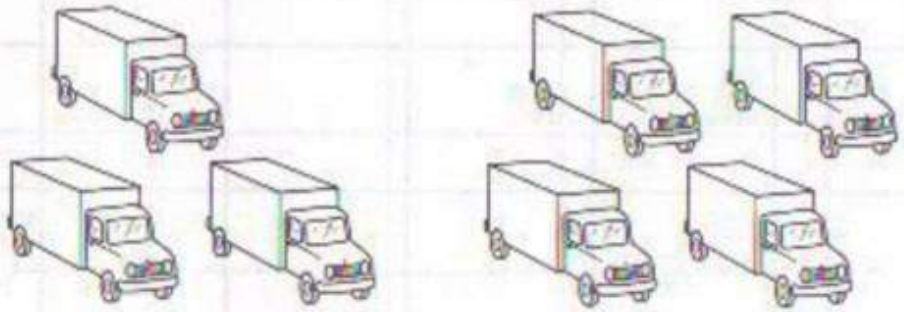

٤ + ٣ = ٧

٣

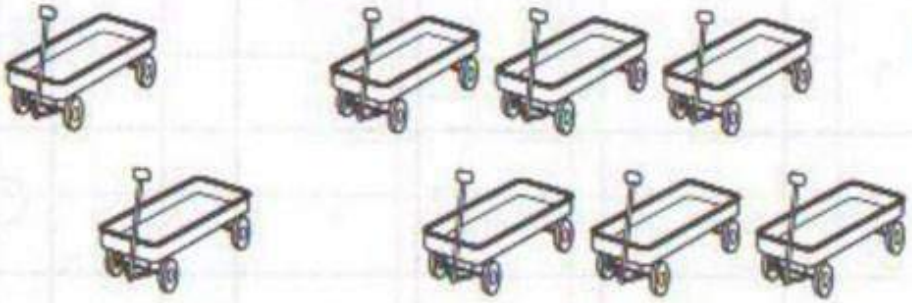

٦ + ٢ = ٨

تكوين الأعداد ٤ و ٥ و ٦

	●	زائدٌ	○	يساوي	المَجْموعُ
●○○○○	١	+	٤	=	٥
●●●●○	٤	+	١	=	٥
●●○○○	٢	+	٣	=	٥
●●●○○	٣	+	٢	=	٥
●○○○○○	١	+	٥	=	٦
●●●●●○	٥	+	١	=	٦
●●○○○○	٢	+	٤	=	٦
●●●●○○	٤	+	٢	=	٦
●●●○○○	٣	+	٣	=	٦

حلول
منصة مدرسية تعليمية

تكوين الأعداد ٧ و ٨ و ٩

●	زائدٌ	○	يُساوي	المَجْموعُ
٣	+	٤	=	٧
٤	+	٣	=	٧
٥	+	٢	=	٧
١	+	٦	=	٧
٣	+	٥	=	٨
٤	+	٤	=	٨
٢	+	٧	=	٩
٣	+	٦	=	٩
٦	+	٣	=	٩
٥	+	٤	=	٩

تكوين الأعداد ١٠، ١١، ١٢

١

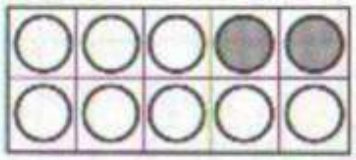

٢ + ٨ = ١٠

٢

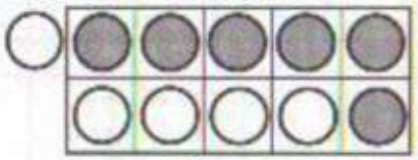

٦ + ٥ = ١١

٣

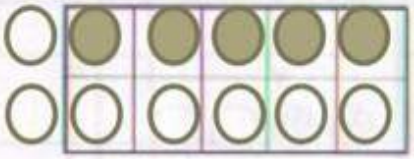

٥ + ٧ = ١٢

٤

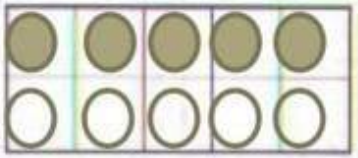

٥ + ٥ = ١٠

٥

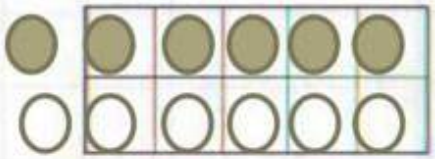

٦ + ٦ = ١٢

٦

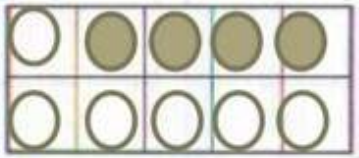

٤ + ٦ = ١٠

حلول
منصة مدرسية تعليمية

الجمع الرأسي

١

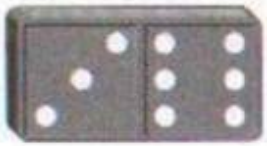

٦ + ٣ = ٩

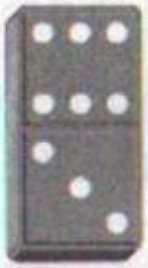

٦
+ ٣
٩

٢

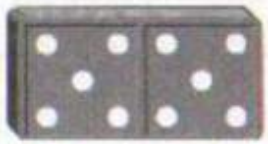

٥ + ٥ = ١٠

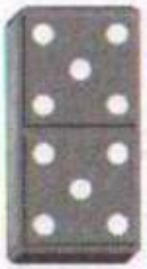

٥
+ ٥
١٠

٣

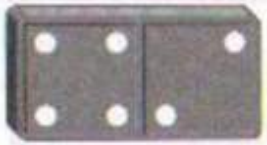

٢ + ٤ = ٦

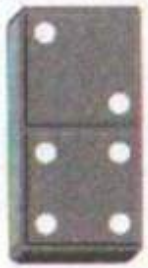

٢
+ ٤
٦